Nombre:_____ Fecha:_____

Dibuja las fichas que completen el problema.

Manipulables

Ejemplo

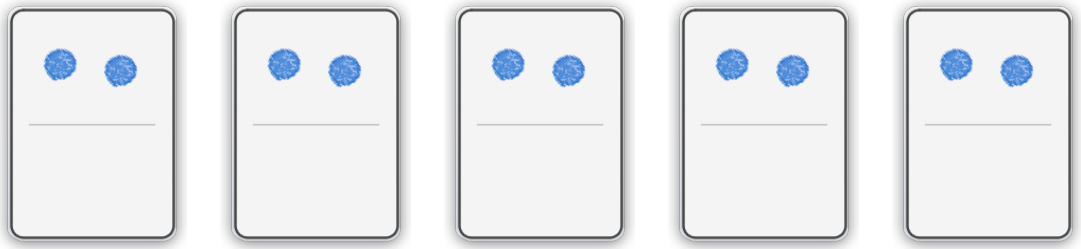

Haz cinco grupos de 2.

1

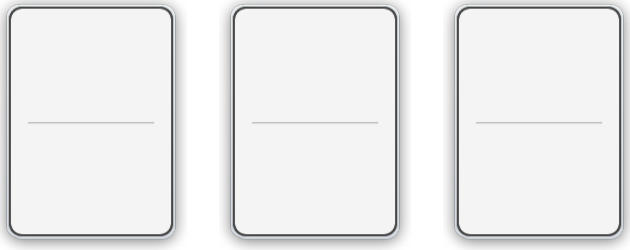

Haz tres grupos de 4.

2

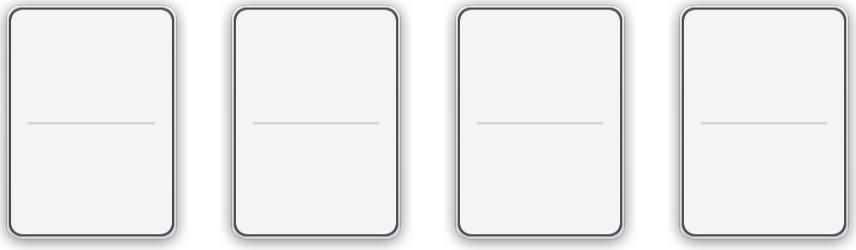

Haz cuatro grupos de 3.

3

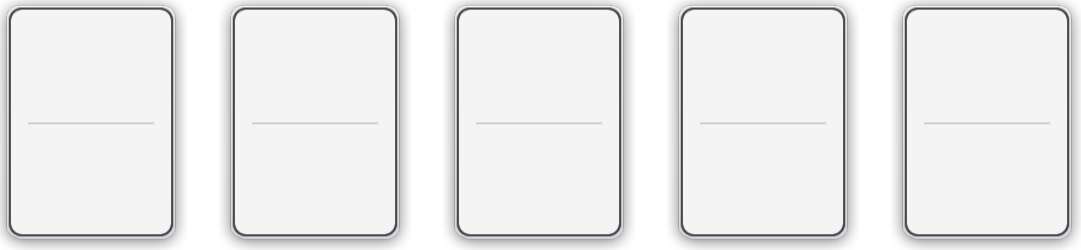

Haz cinco grupos de 4.

Copyright© 2017 Symphony Learning LLC. Se concede permiso para reproducir esta hoja para uso en el aula.

Nombre:_____ Fecha:_____

Dibuja los puntos y escribe los números para completar el problema.

Manipulables

Ejemplo

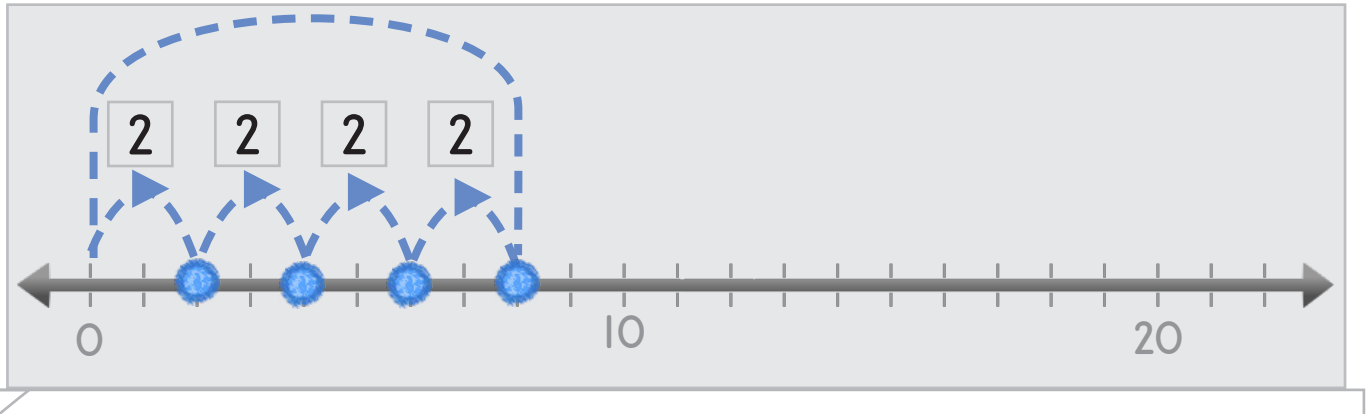

Haz cuatro saltos de 2.

1

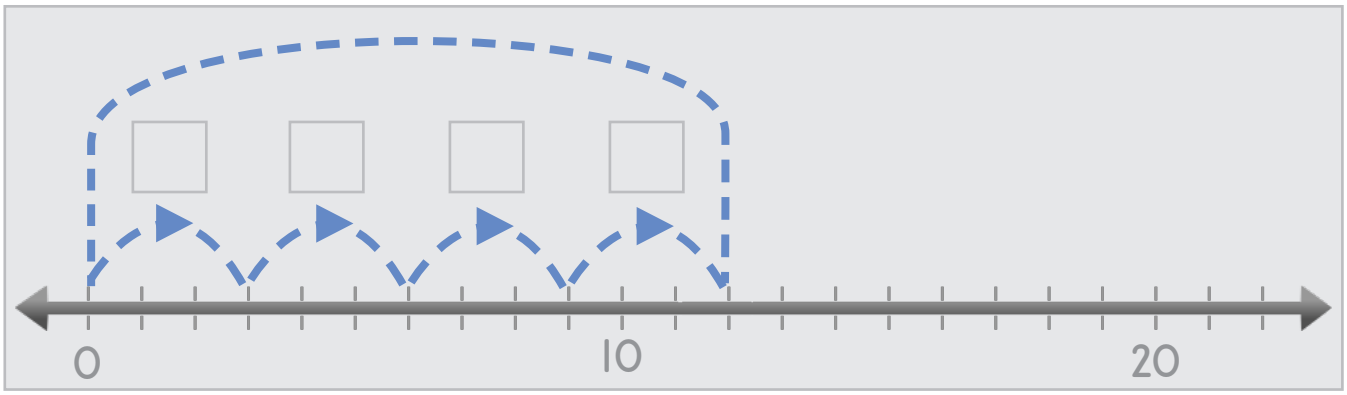

Haz cuatro saltos de 3.

2

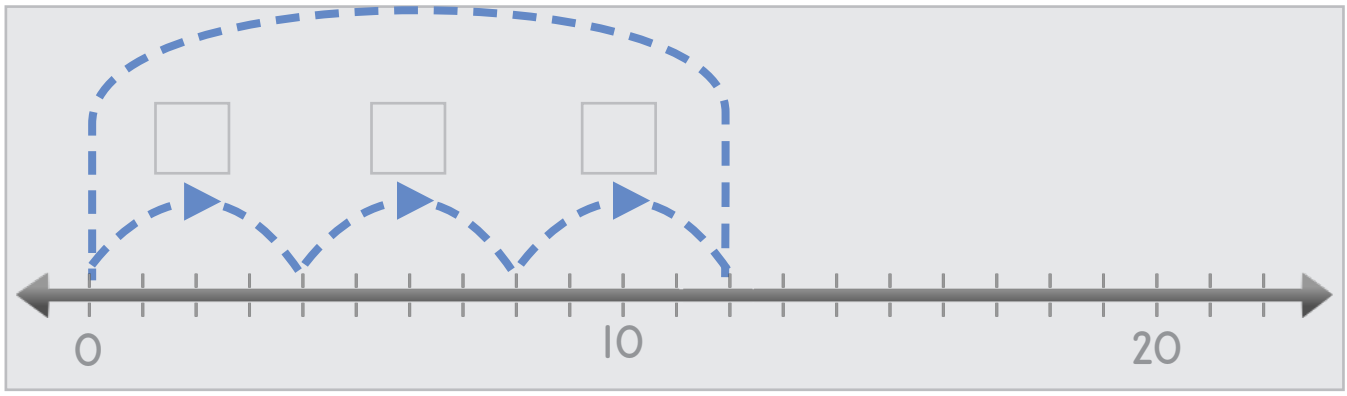

Haz tres saltos de 4.

Copyright© 2017 Symphony Learning LLC. Se concede permiso para reproducir esta hoja para uso en el aula.

Nombre:_____ Fecha:_____

Dibuja las barras que correspondan al problema.

Manipulables

Ejemplo

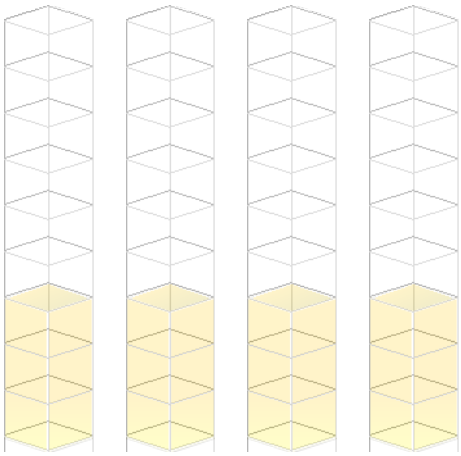

Haz cuatro grupos de

1

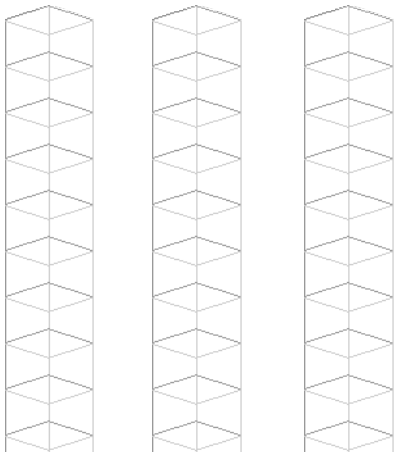

Haz tres grupos de 4.

2

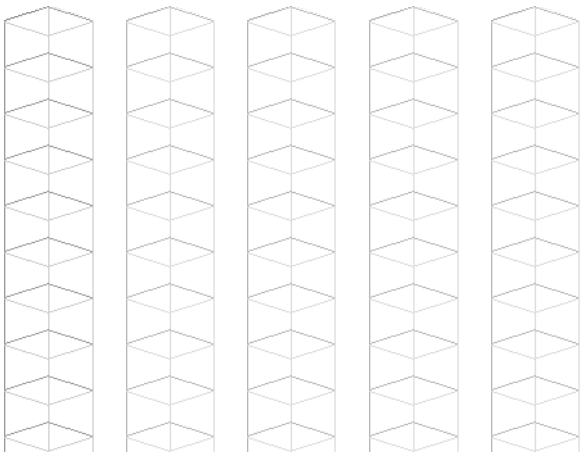

Haz cinco grupos de 2.

3

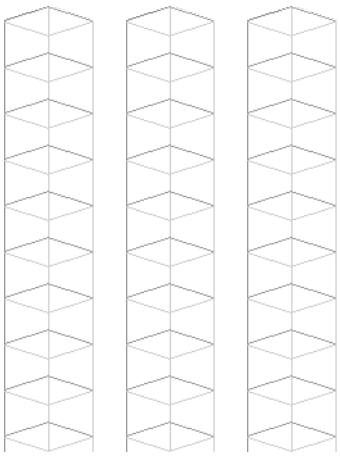

Haz tres grupos de 2.

Copyright© 2017 Symphony Learning LLC. Se concede permiso para reproducir esta hoja para uso en el aula.

Nombre:_____ Fecha:_____

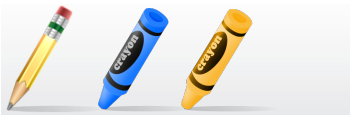

Dibuja las tarjetas de puntos y escribe los números que completen el problema.

Manipulables y Símbolos

1

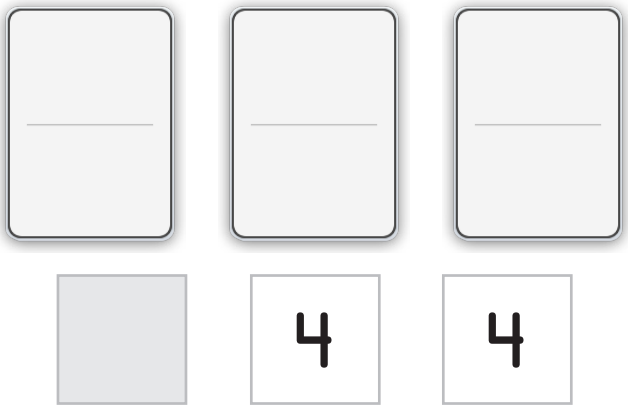

Haz tres grupos de 4.

2

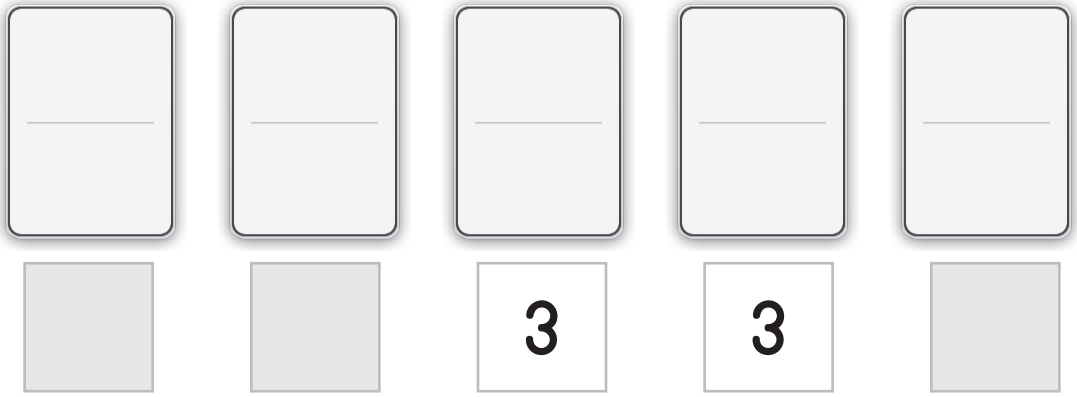

Haz cinco grupos de 3.

3

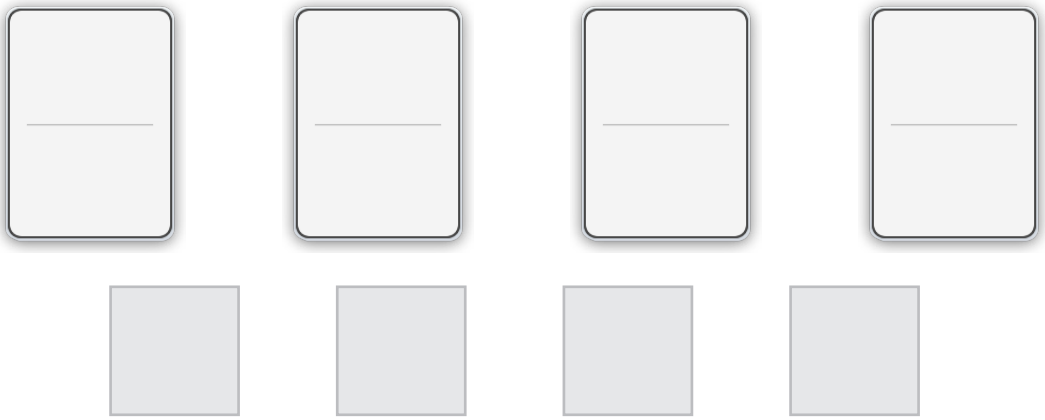

Haz cuatro grupos de 2.

Copyright© 2017 Symphony Learning LLC. Se concede permiso para reproducir esta hoja para uso en el aula.

Nombre:_____ Fecha:_____

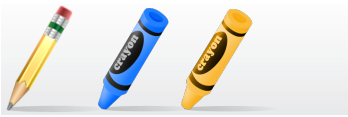

Dibuja los puntos y escribe los números para completar el problema.

Manipulables y Símbolos

1

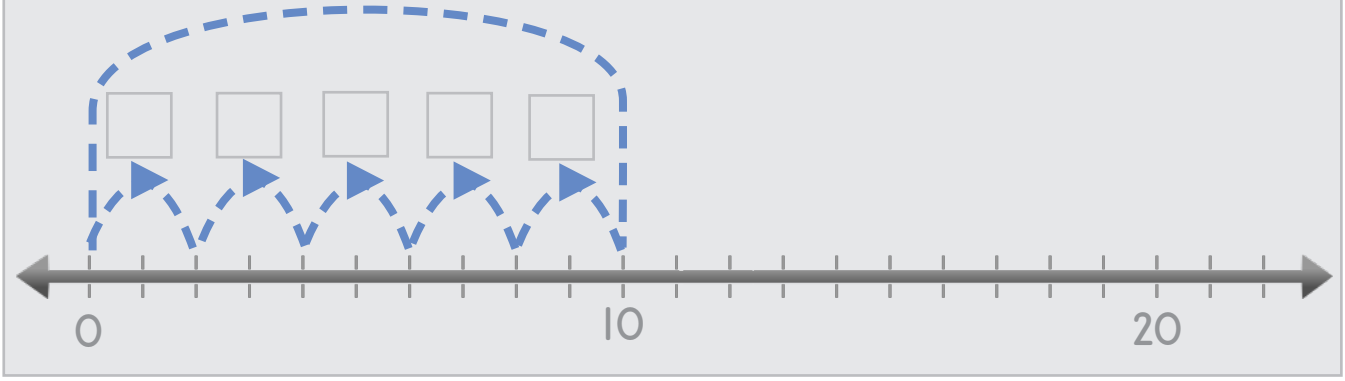

Haz cinco saltos de 2.

2

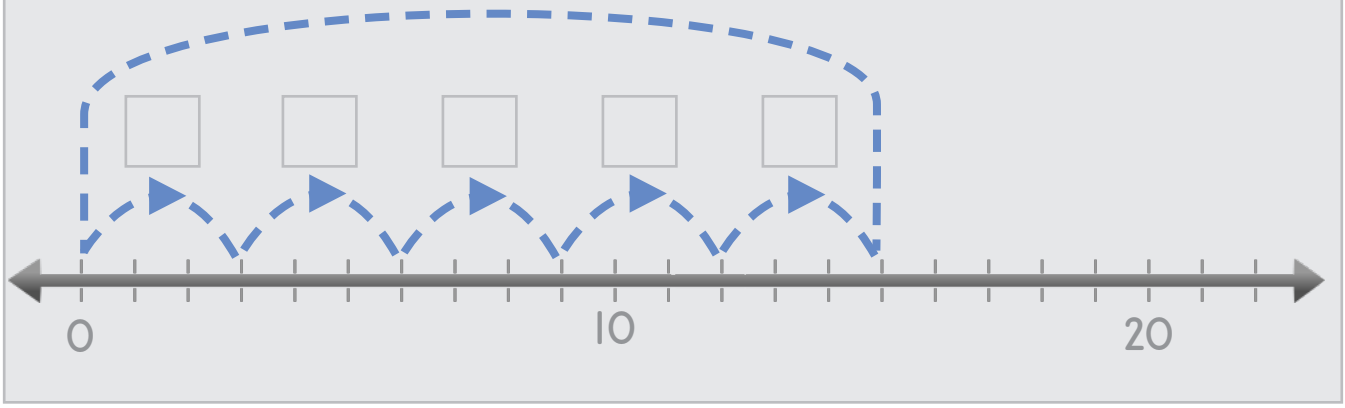

Haz cinco saltos de 3.

3

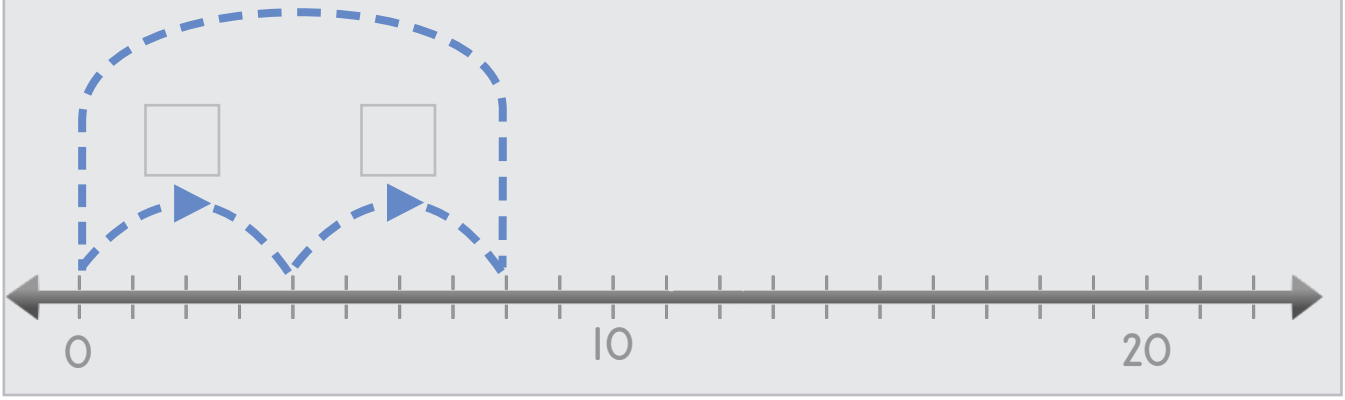

Haz dos saltos de 4.

Copyright© 2017 Symphony Learning LLC. Se concede permiso para reproducir esta hoja para uso en el aula.

Nombre:_____ Fecha:_____

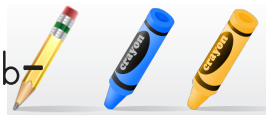

Dibuja las barras y escribe los números que correspondan al problema.

Manipulables y Símbolos

1

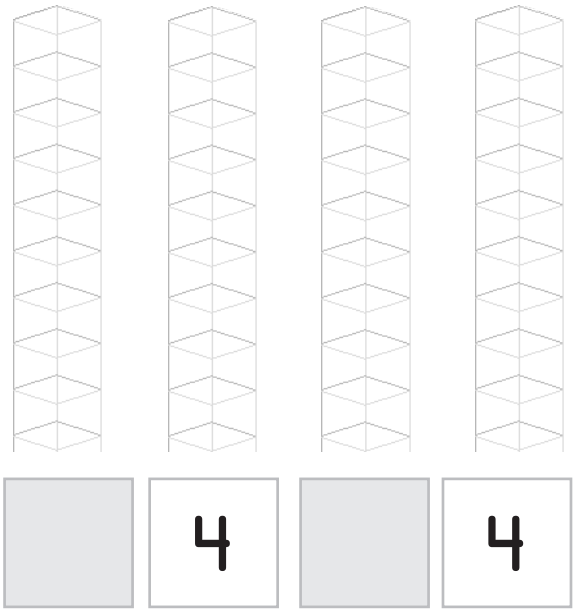

Haz cuatro grupos de

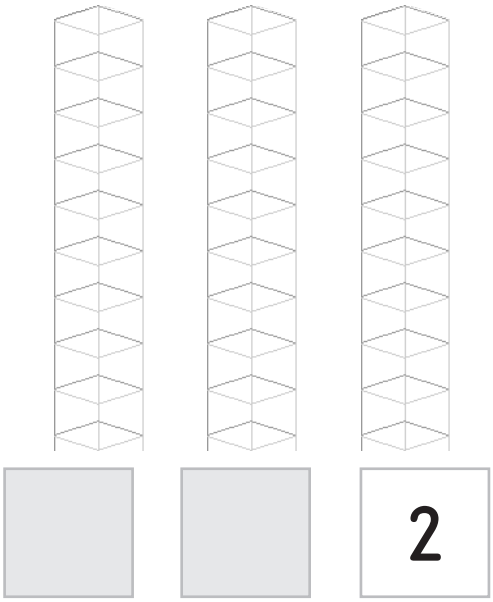

2

Haz tres grupos de 2.

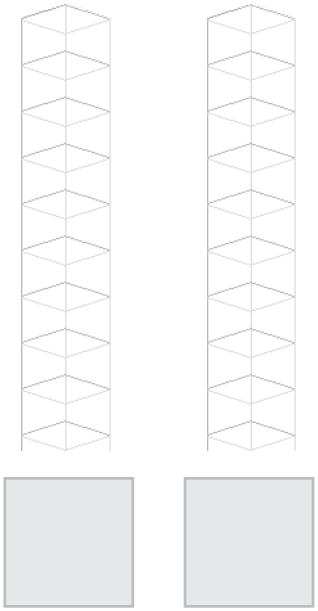

3

Haz dos grupos de 2.

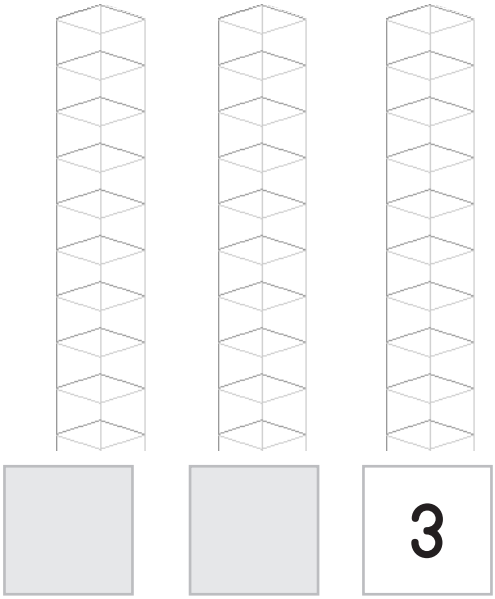

4

Haz tres grupos de 3.

Copyright© 2017 Symphony Learning LLC. Se concede permiso para reproducir esta hoja para uso en el aula.