Nombre:_____ Fecha:_____

Dibuja las fichas que sean lo mismo que las otras juntas.

Manipulables

Ejemplo

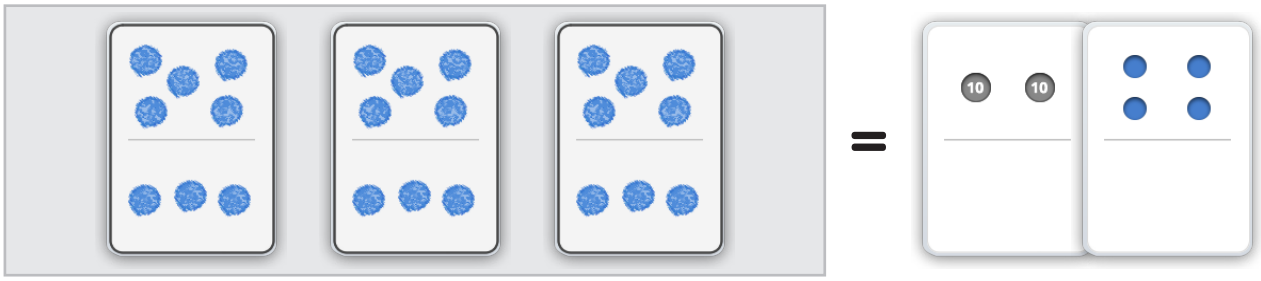

¿Cuántos grupos de 8 hacen 24?

1

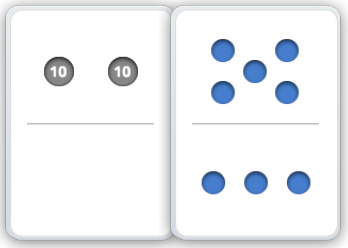

=

¿Cuántos grupos de 7 hacen 28?

2

=

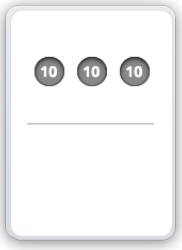

¿Cuántos grupos de 6 hacen 30?

3

=

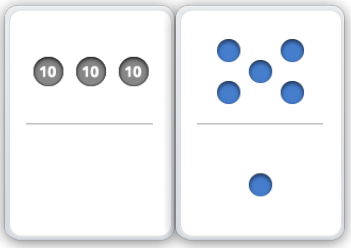

¿Cuántos grupos de 9 hacen 36?

Copyright© 2017 Symphony Learning LLC. Se concede permiso para reproducir esta hoja para uso en el aula.

Nombre:_____ Fecha:_____

Dibuja los saltos que sean lo mismo que los otros juntos.

Manipulables

Ejemplo

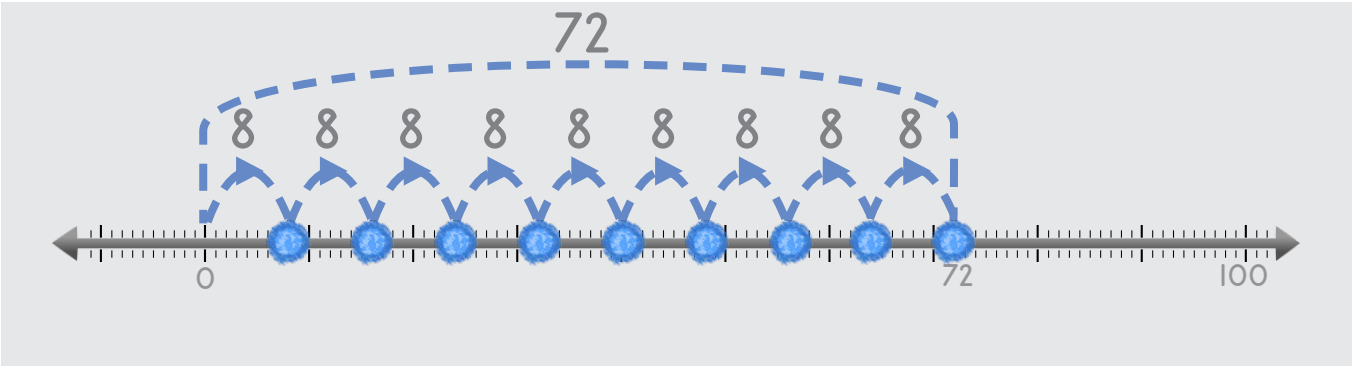

¿Cuántos saltos de 8 hacen 72?

1

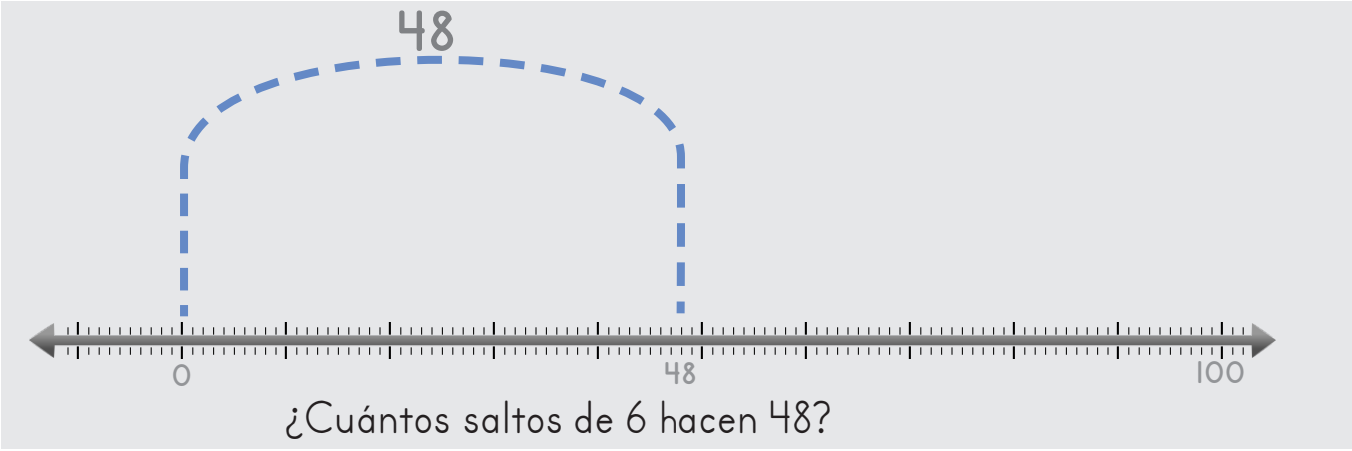

¿Cuántos saltos de 6 hacen 48?

2

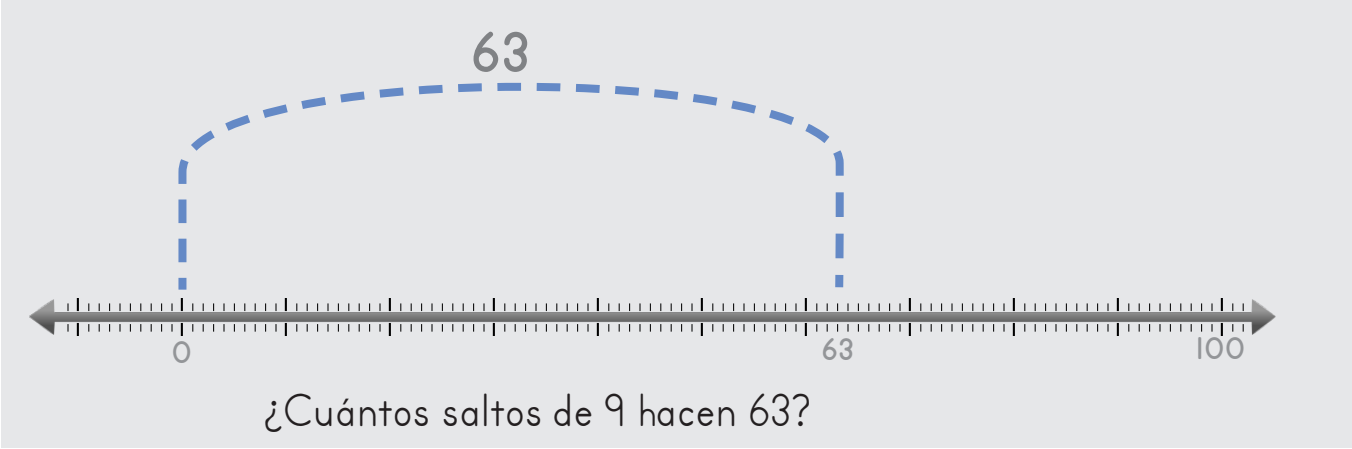

¿Cuántos saltos de 9 hacen 63?

Copyright© 2017 Symphony Learning LLC. Se concede permiso para reproducir esta hoja para uso en el aula.

Nombre:_____ Fecha:_____

Dibuja las barras que sean lo mismo que los otras jun-

Manipulables

Ejemplo

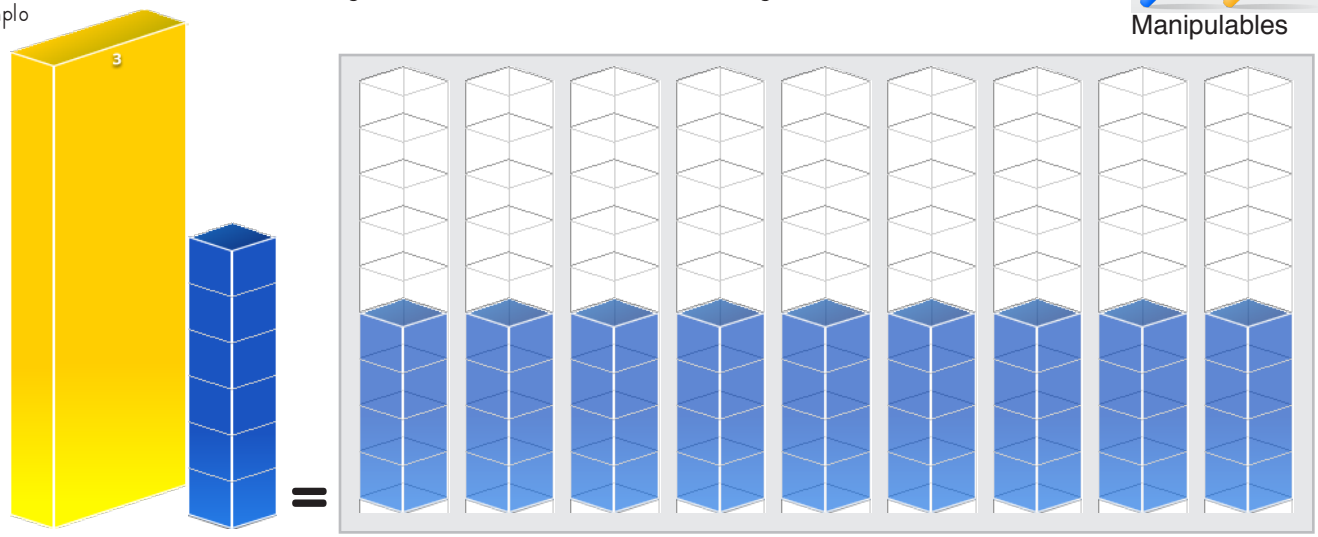

¿Cuántos grupos de 4 hacen 36?

1

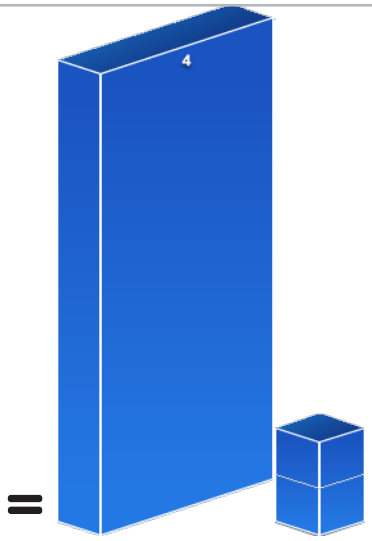

¿Cuántos grupos de 7 hacen 42?

2

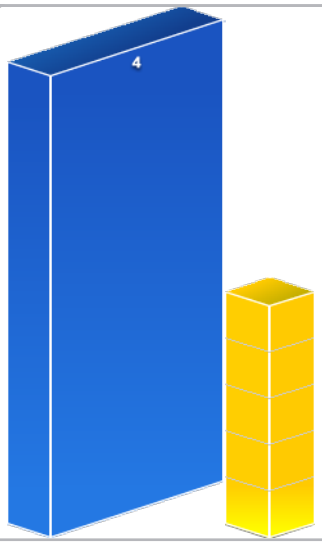

¿Cuántos grupos de 9 hacen 45?

Copyright© 2017 Symphony Learning LLC. Se concede permiso para reproducir esta hoja para uso en el aula.

Nombre:_____ Fecha:_____

Manipulables y Símbolos

Dibuja los grupos de fichas y escribe los números para completar la operación.

1

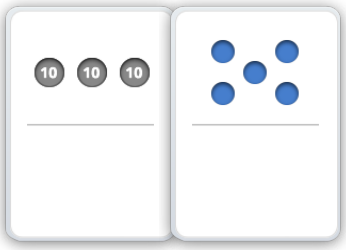

5 × 7 = ☐

2

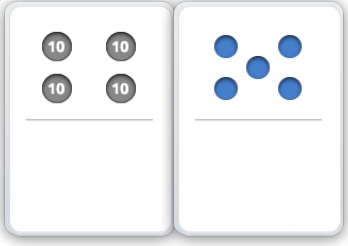

45 = ☐ × 9

3

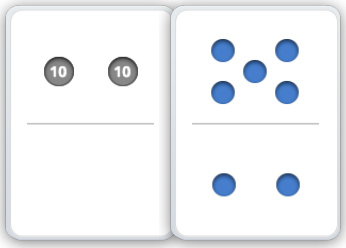

☐ × 9 = ☐

Copyright© 2017 Symphony Learning LLC. Se concede permiso para reproducir esta hoja para uso en el aula.

Nombre:_____ Fecha:_____

Manipulables y Símbolos

Coloca los saltos y los números para completar la operación.

1

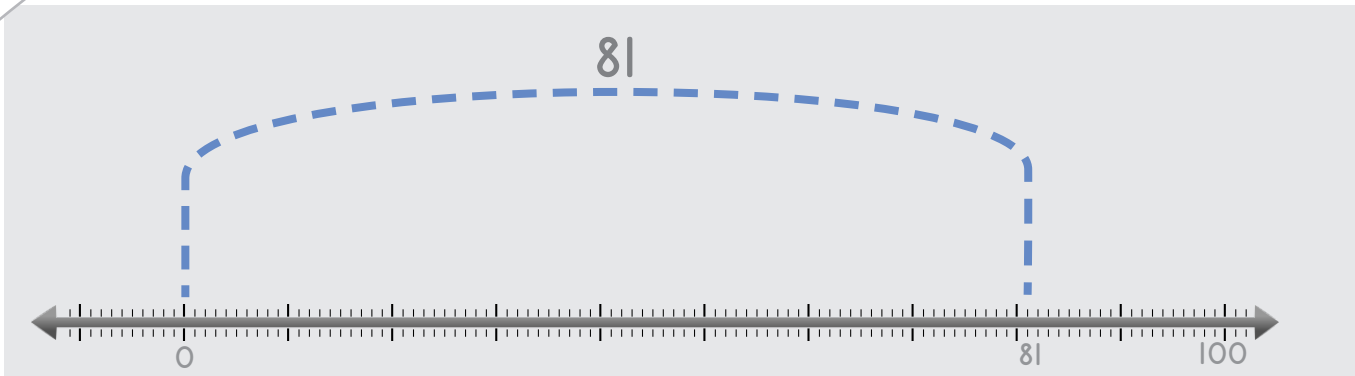

$\square \times 9 = 81$

2

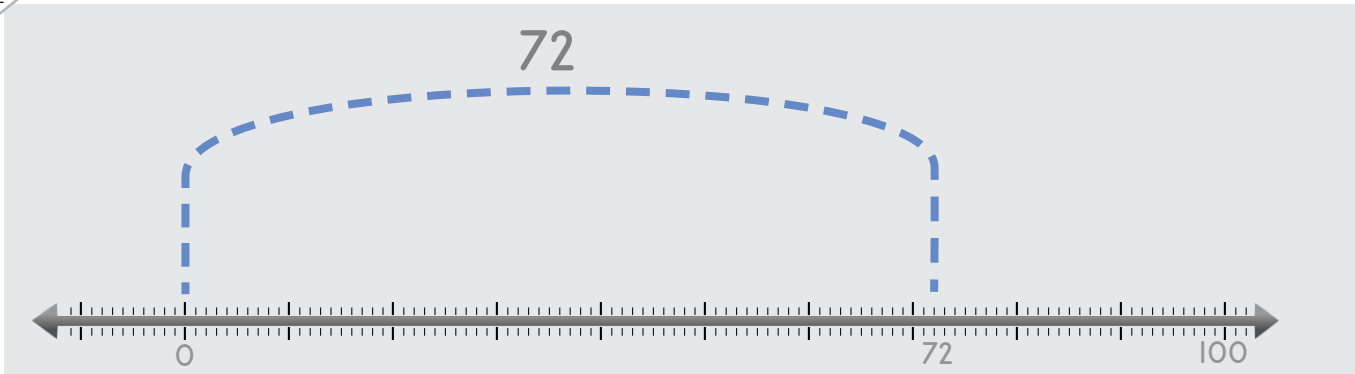

$72 = \square \times 8$

3

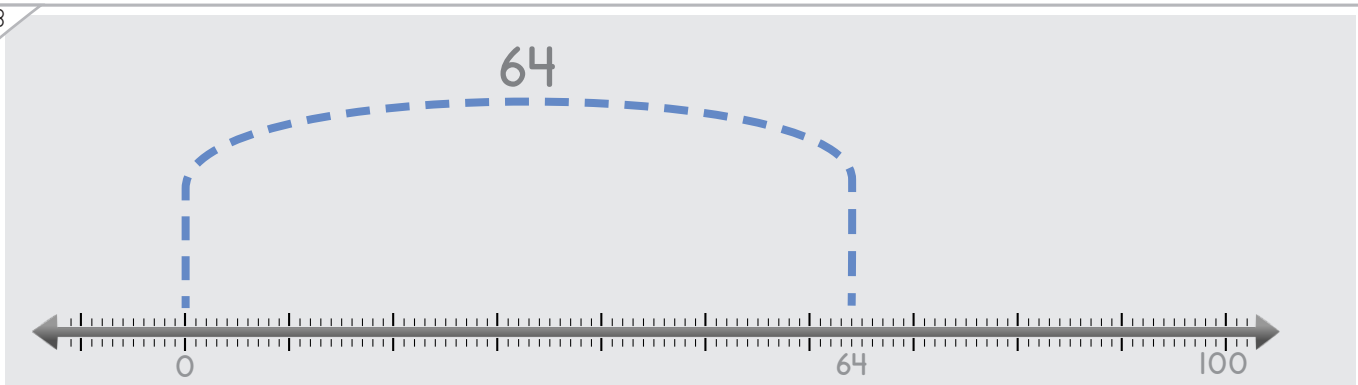

$\square \times \square = \square$

Copyright© 2017 Symphony Learning LLC. Se concede permiso para reproducir esta hoja para uso en el aula.

Nombre:_____ Fecha:_____

Manipulables y Símbolos

Dibuja los grupos de barras y coloca los números para completar la operación.

1

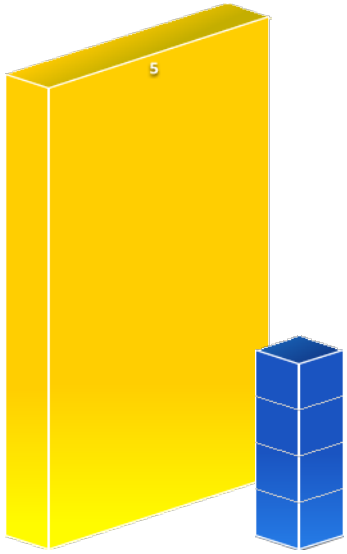

=

$\square \times 6 = 54$

2

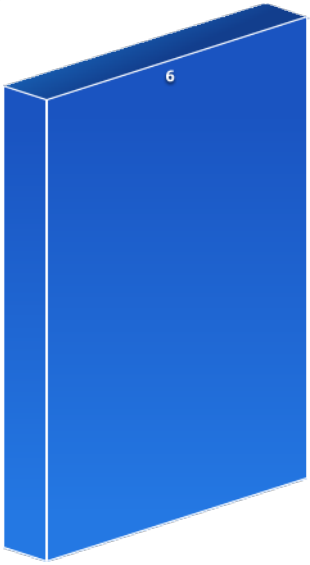

=

$60 = \square \times 12$

Copyright© 2017 Symphony Learning LLC. Se concede permiso para reproducir esta hoja para uso en el aula.

Nombre:_____ Fecha:_____

Símbolos

Completa la operación.

	×	8	=	56	90	=		×	9
	×	4	=	36	24	=		×	3
	×	8	=	64	35	=		×	5
	×	7	=	49	32	=		×	4
	×	6	=	48	36	=		×	6
	×	5	=	45	30	=		×	5
	×	9	=	63	24	=		×	4
	×	5	=	40	81	=		×	9

Copyright© 2017 Symphony Learning LLC. Se concede permiso para reproducir esta hoja para uso en el aula.

Nombre:_____ Fecha:_____

Problemas

Lee la historia.

Roberto ayuda a limpiar las ventanas en su casa. Su casa tiene 36 ventanas. Si cada día limpia 9, ¿cuántos días le lleva a Roberto limpiar todas las ventanas?

Haz un modelo con fichas que explique la historia.

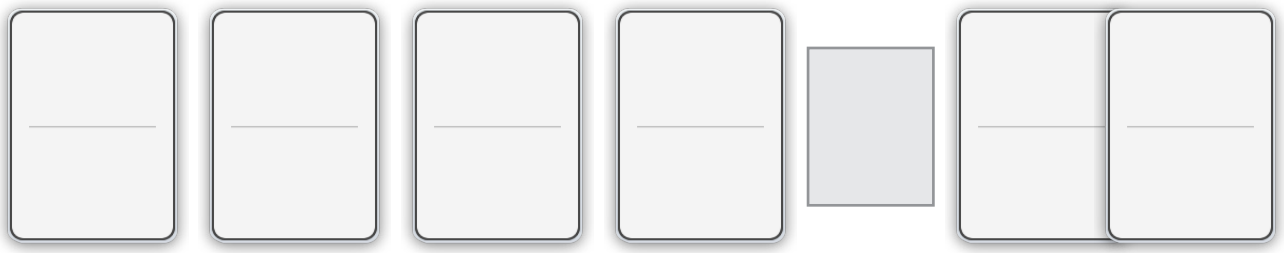

Escribe una operación para tu modelo.

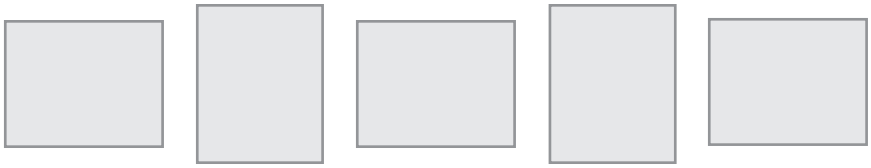

Respuesta:_____

Copyright© 2017 Symphony Learning LLC. Se concede permiso para reproducir esta hoja para uso en el aula.

Nombre:_____ Fecha:_____

Problemas

Lee la historia.

Sofia recolectó entre sus amigos 72 dólares para comprar un regalo para su maestra. Si cada amigo le dio a Sofía 9 dólares, ¿cuántos amigos cooperaron para el regalo?

Haz un modelo con puntos que explique la historia.

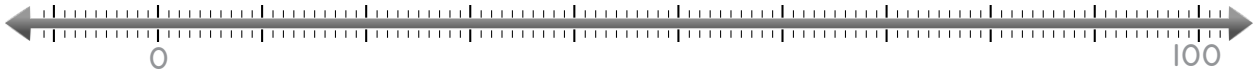

Escribe una operación para tu modelo.

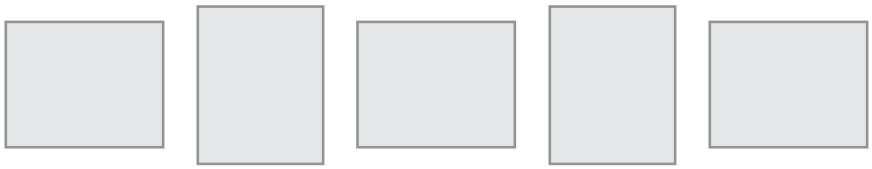

Respuesta:_____

Copyright© 2017 Symphony Learning LLC. Se concede permiso para reproducir esta hoja para uso en el aula.