Nombre: _____ Fecha: _____

Manipulables

Dibuja el punto para representar cada número.

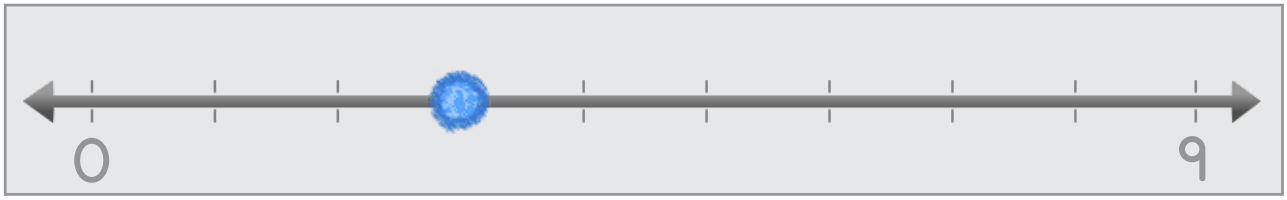

Ejemplo

3

1

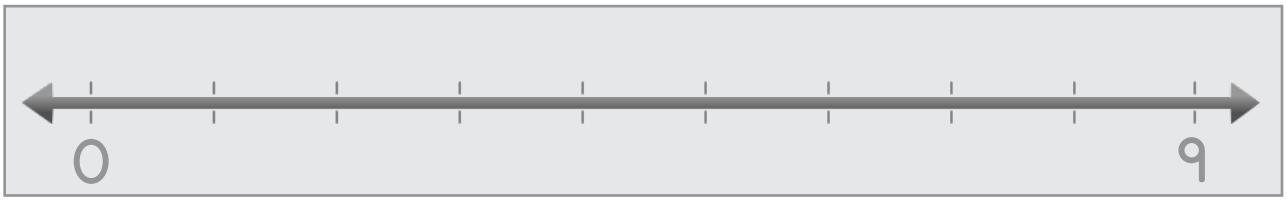

7

2

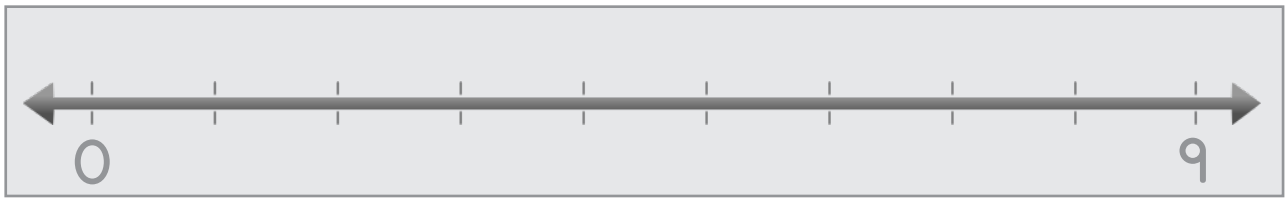

2

3

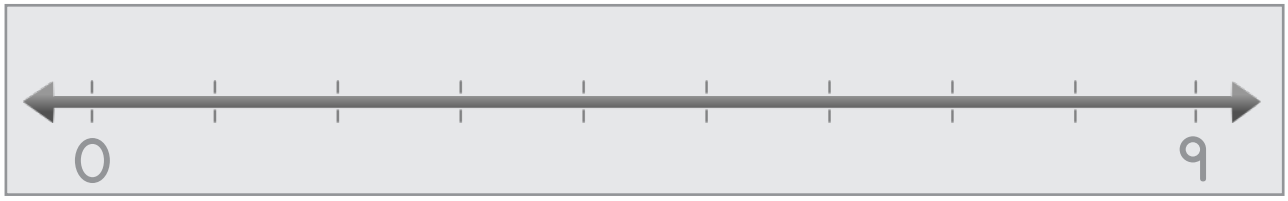

5

Copyright© 2017 Symphony Learning LLC. Se concede permiso para reproducir esta hoja para uso en el aula.

Nombre: _____ Fecha: _____

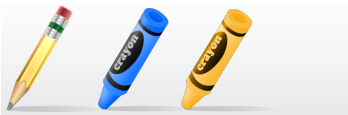

Manipulables y Símbolos

Dibuja los puntos para cada número.

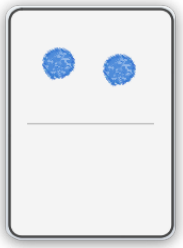

Ejemplo

2

1

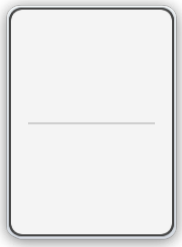

1

2

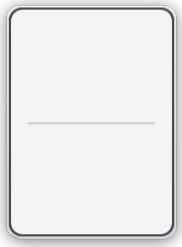

4

Copyright© 2017 Symphony Learning LLC. Se concede permiso para reproducir esta hoja para uso en el aula.

Nombre: _____ Fecha: _____

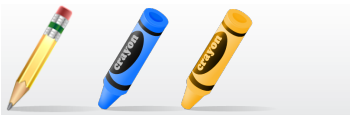

Manipulables y Símbolos

Dibuja los puntos para cada número.

1

3

2

6

3

7

4

5

Copyright© 2017 Symphony Learning LLC. Se concede permiso para reproducir esta hoja para uso en el aula.

Nombre: _____ Fecha: _____

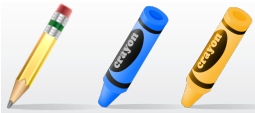

Manipulables y Símbolos

Escribe el número para cada ficha.

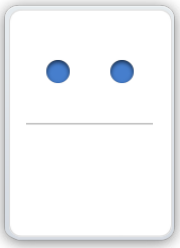

Ejemplo

2

1

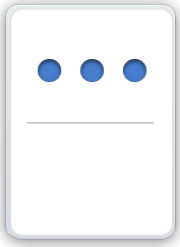

2

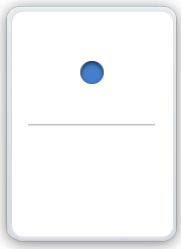

Copyright© 2017 Symphony Learning LLC. Se concede permiso para reproducir esta hoja para uso en el aula.

Nombre: _____ Fecha: _____

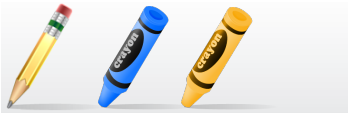

Manipulables y Símbolos

Escribe el número para cada ficha.

1

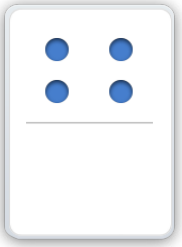

2

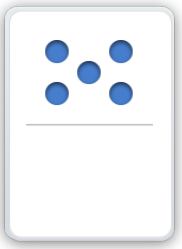

3

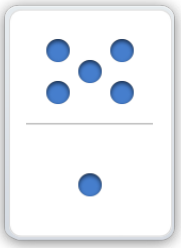

4

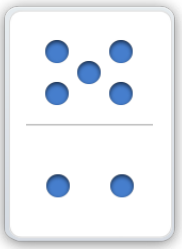

Copyright© 2017 Symphony Learning LLC. Se concede permiso para reproducir esta hoja para uso en el aula.

Nombre: _____ Fecha: _____

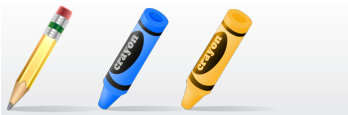

Manipulables y Símbolos

Escribe el número que falta.

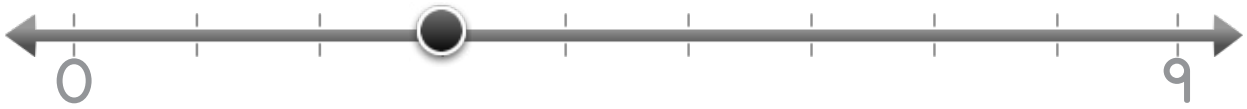

Ejemplo

3

1

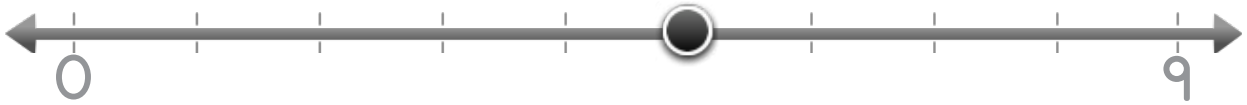

2

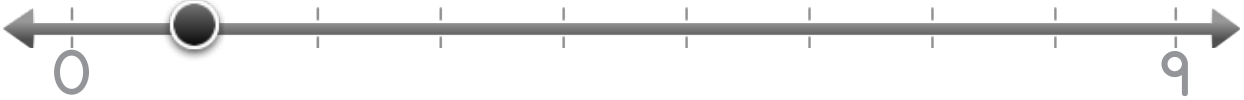

3

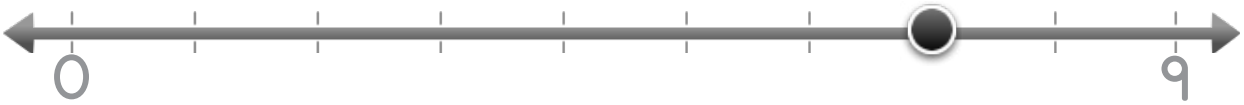

Copyright© 2017 Symphony Learning LLC. Se concede permiso para reproducir esta hoja para uso en el aula.

Dibuja la barra para cada número.

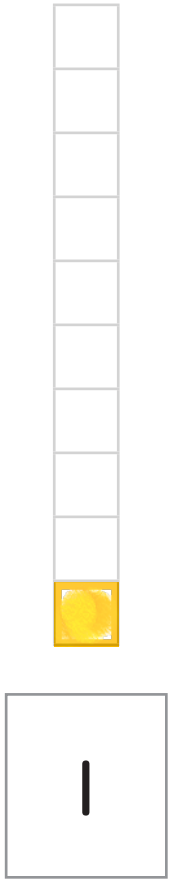

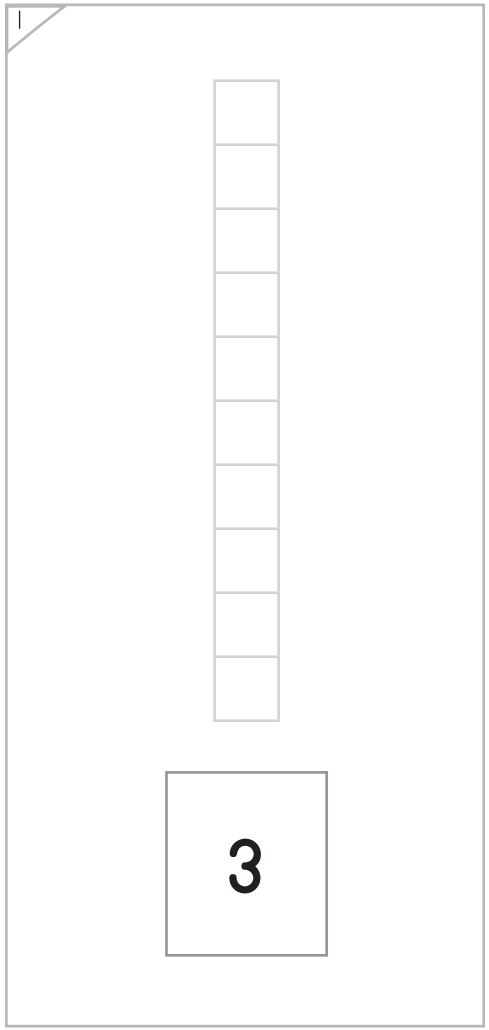

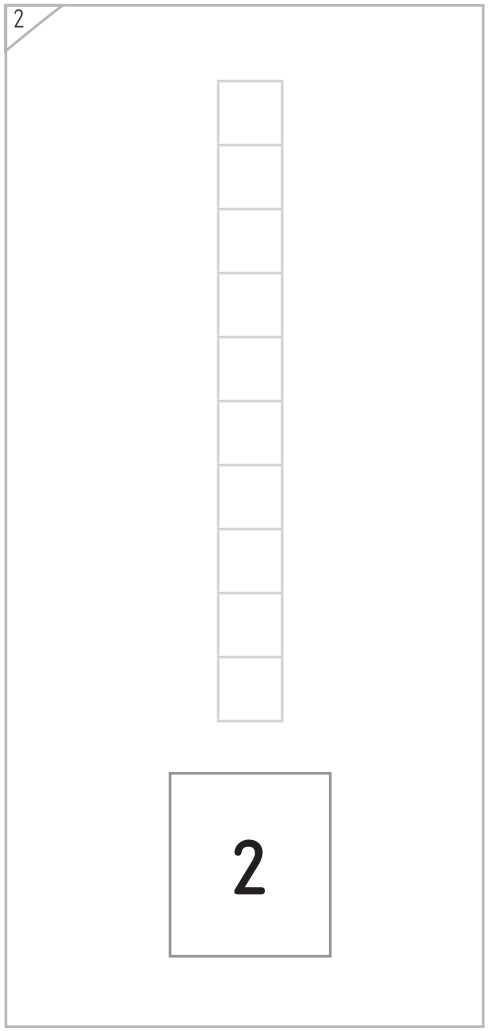

Ejemplo

Copyright© 2017 Symphony Learning LLC. Se concede permiso para reproducir esta hoja para uso en el aula.

Nombre: _____ Fecha: _____

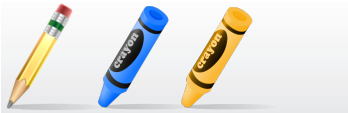

Manipulables y Símbolos

Dibuja la barra para cada número.

1

9

2

5

3

6

Copyright© 2017 Symphony Learning LLC. Se concede permiso para reproducir esta hoja para uso en el aula.

Nombre: _____ Fecha: _____

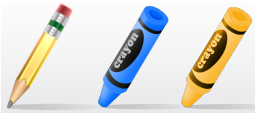

Manipulables y Símbolos

Escribe el número para cada barra.

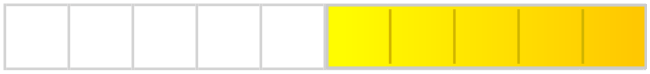

Ejemplo

5

1

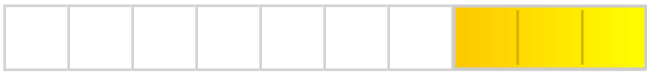

2

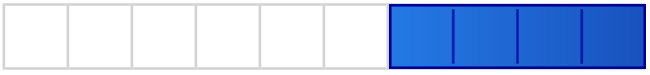

Copyright© 2017 Symphony Learning LLC. Se concede permiso para reproducir esta hoja para uso en el aula.

Nombre: _____ Fecha: _____

Manipulables y Símbolos

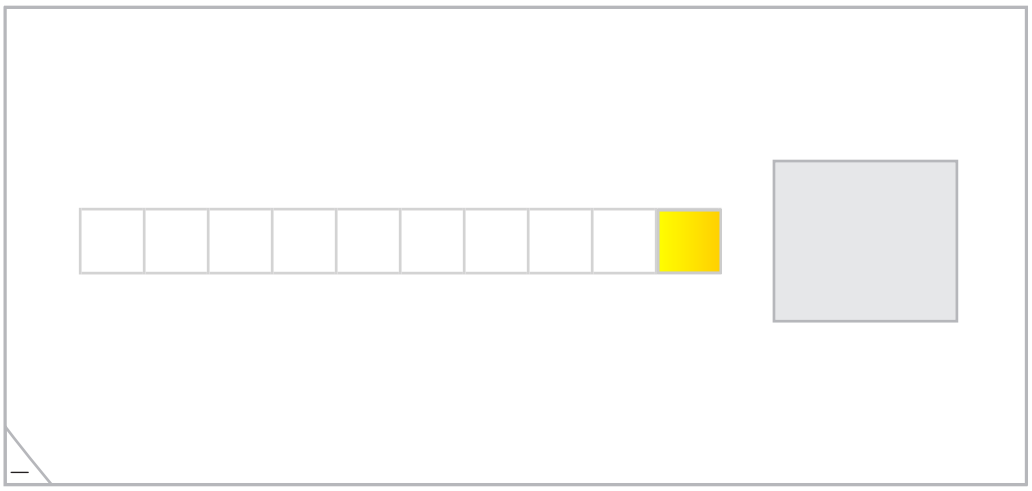

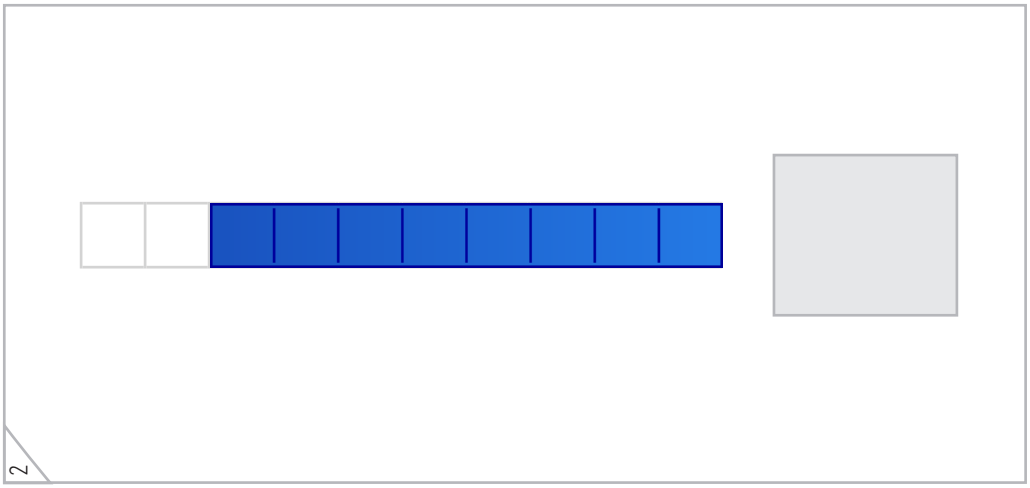

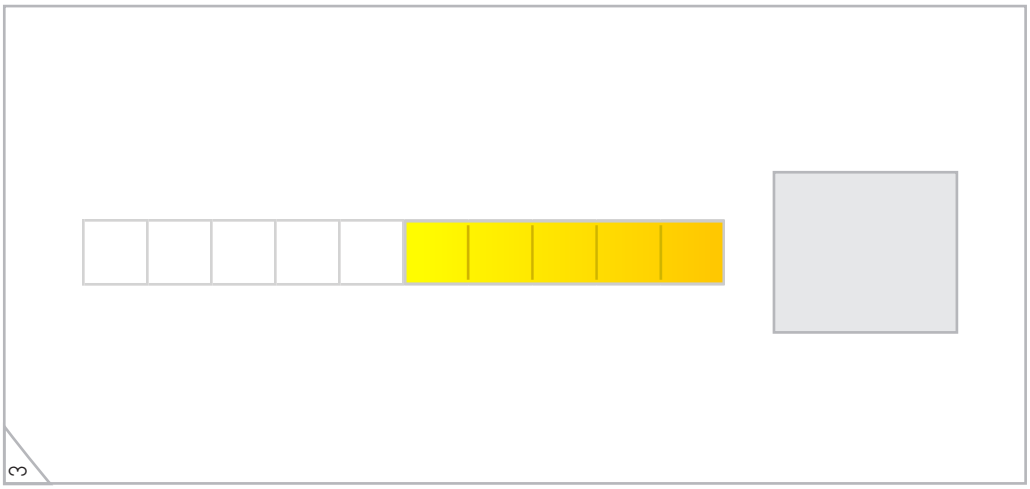

Escribe el número para cada barra.

Copyright© 2017 Symphony Learning LLC. Se concede permiso para reproducir esta hoja para uso en el aula.