Nombre: _____ Fecha: _____

Manipulables

Dibuja una ficha que valga lo mismo que las otras dos juntas.

Ejemplo

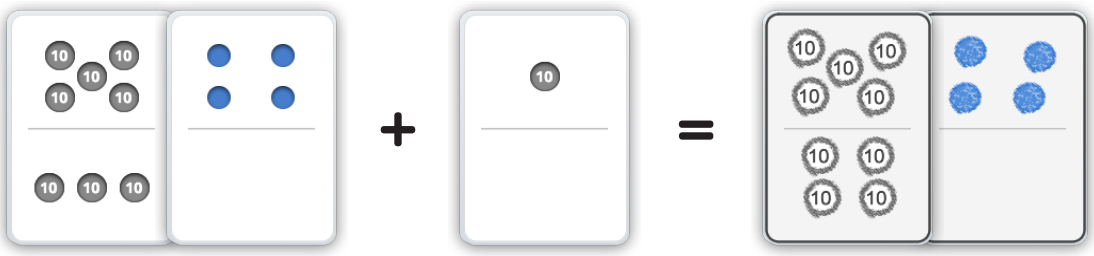

1

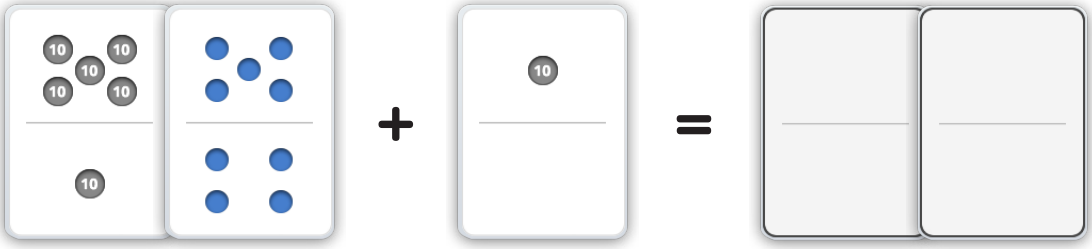

2

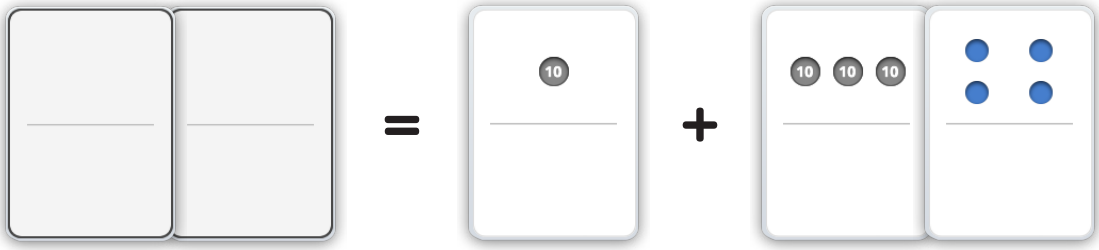

3

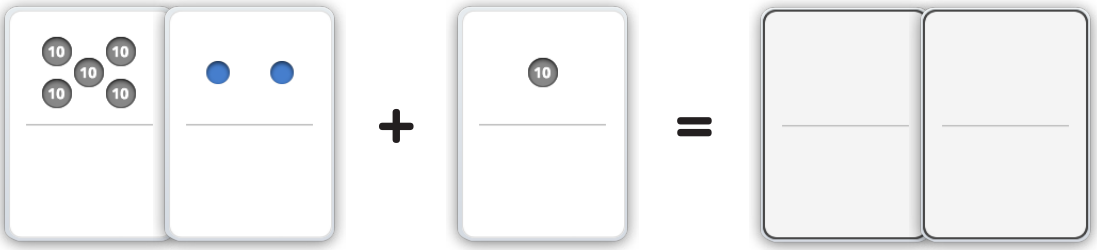

Copyright© 2017 Symphony Learning LLC. Se concede permiso para reproducir esta hoja para uso en el aula.

Nombre: _____ Fecha: _____

Manipulables

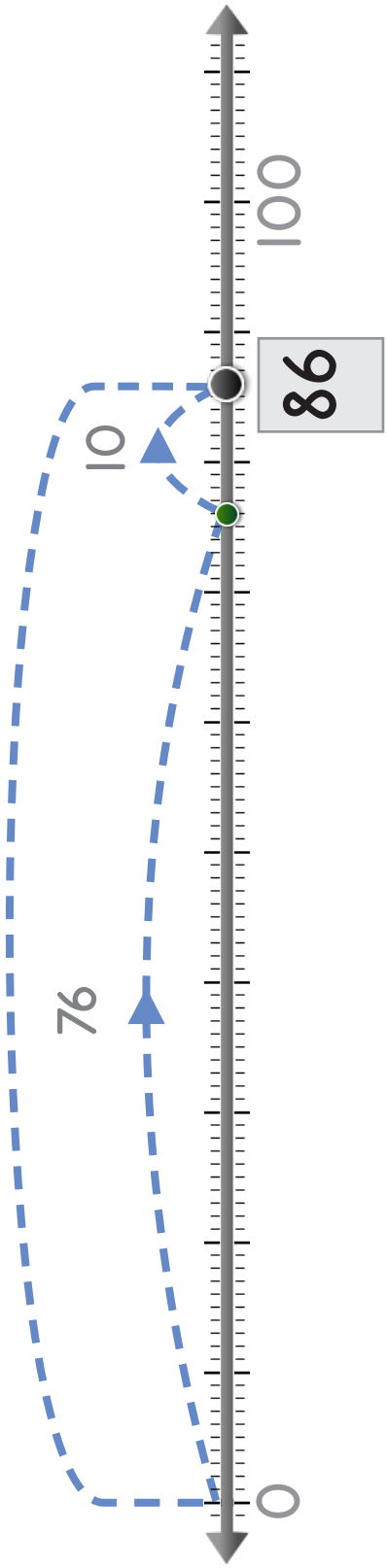

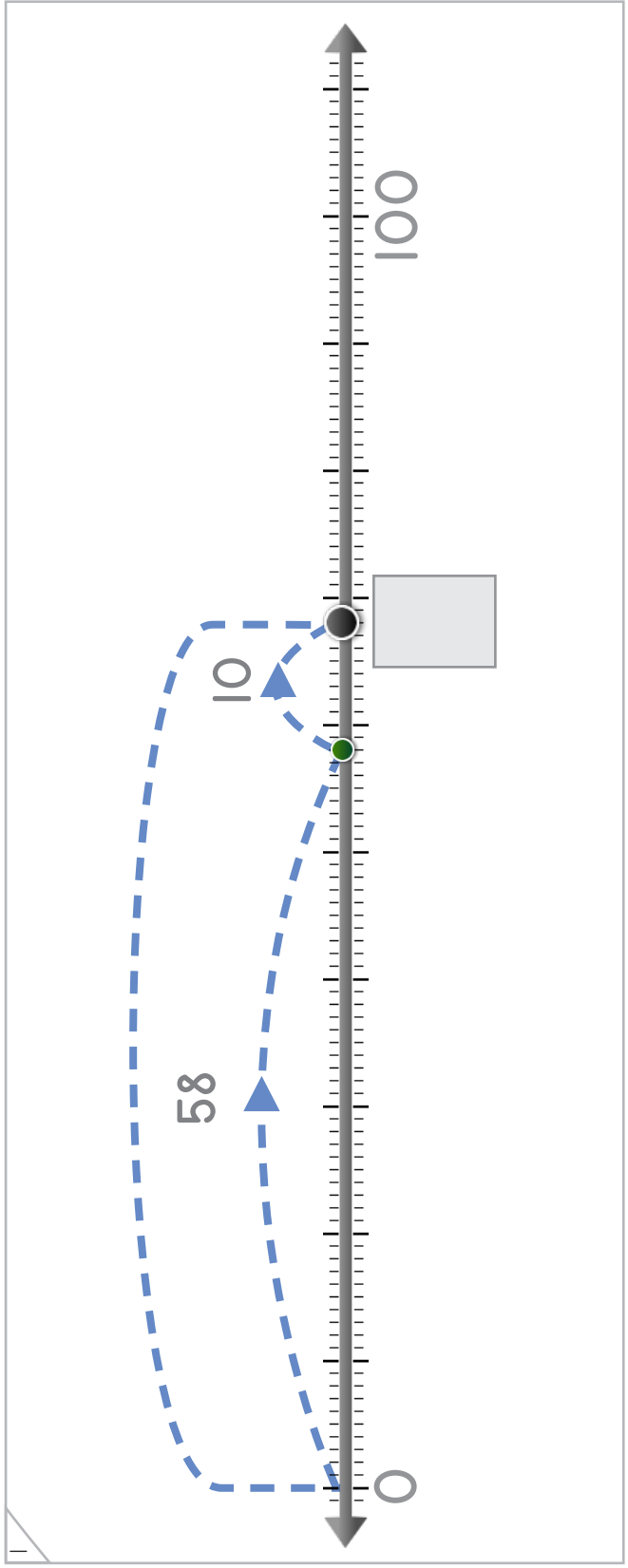

El punto salta dos veces. Escribe el número para completar la operación.

Ejemplo

Copyright© 2017 Symphony Learning LLC. Se concede permiso para reproducir esta hoja para uso en el aula.

Nombre: _____ Fecha: _____

Manipulables

Dibuja la barra para completar la operación.

Ejemplo

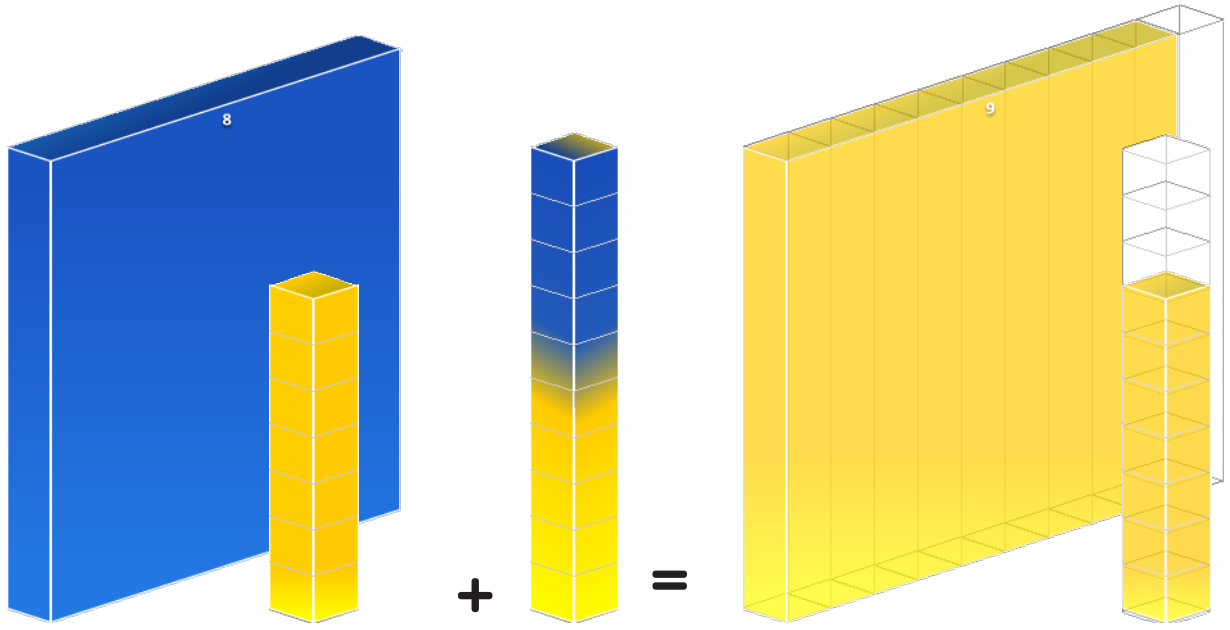

1

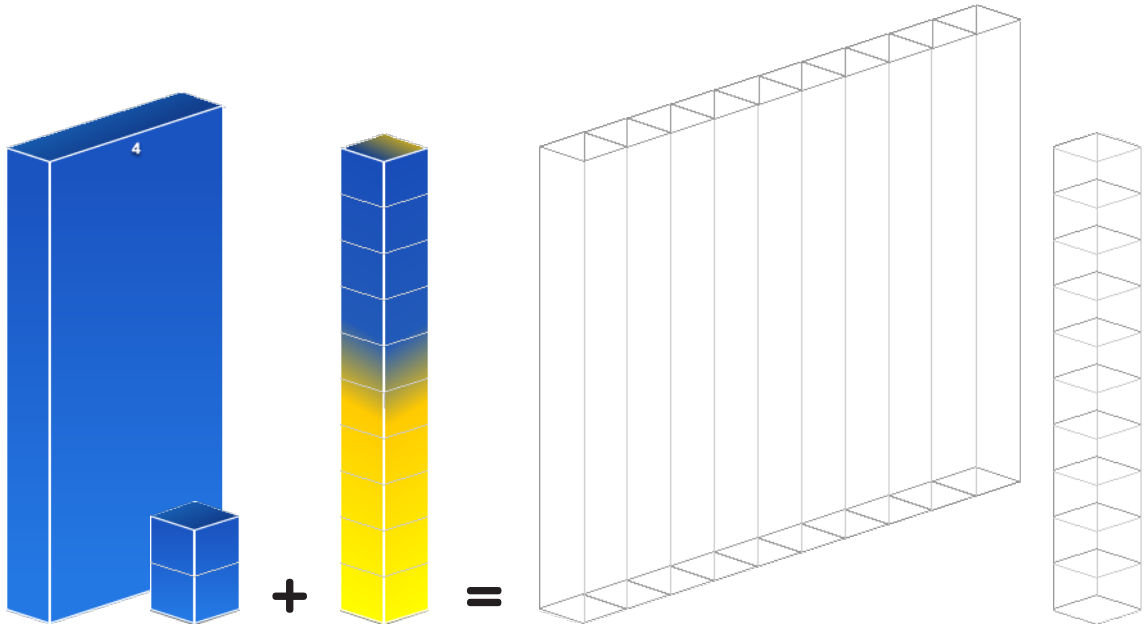

Copyright© 2017 Symphony Learning LLC. Se concede permiso para reproducir esta hoja para uso en el aula.

Nombre: _____ Fecha: _____

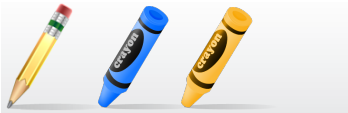

Manipulables y Símbolos

Dibuja las fichas y escribe los números para completar cada operación.

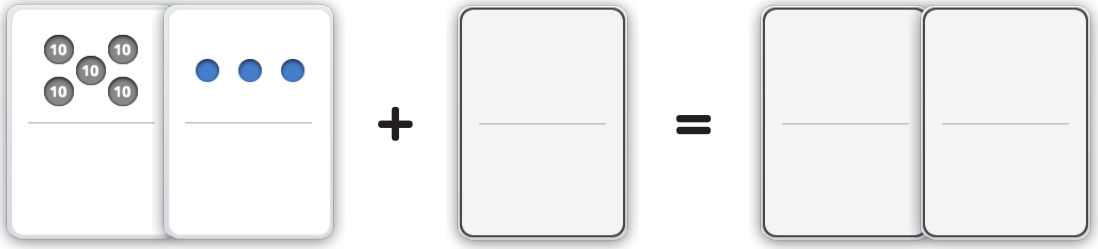

1

_____ + 10 = 63

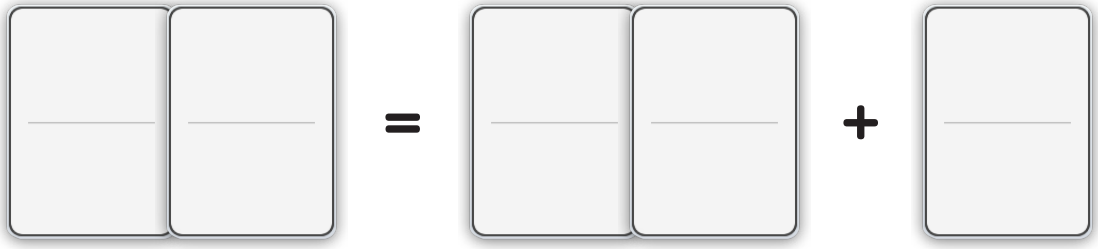

2

47 = 37 + 10

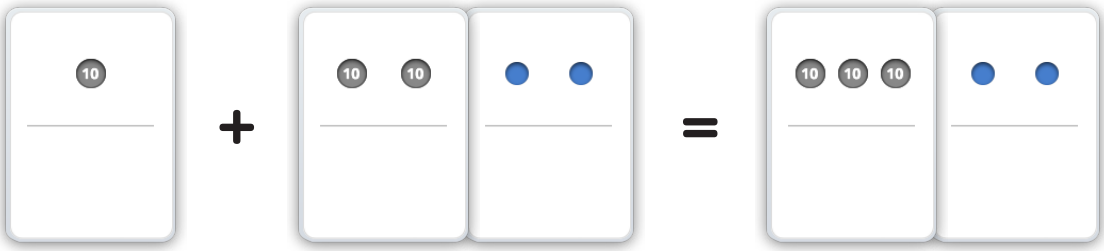

3

_____ + _____ = _____

Copyright© 2017 Symphony Learning LLC. Se concede permiso para reproducir esta hoja para uso en el aula.

Nombre: _____ Fecha: _____

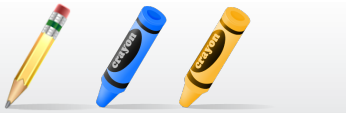

Manipulables y Símbolos

El punto salta dos veces. Coloca los puntos y los números para completar la operación.

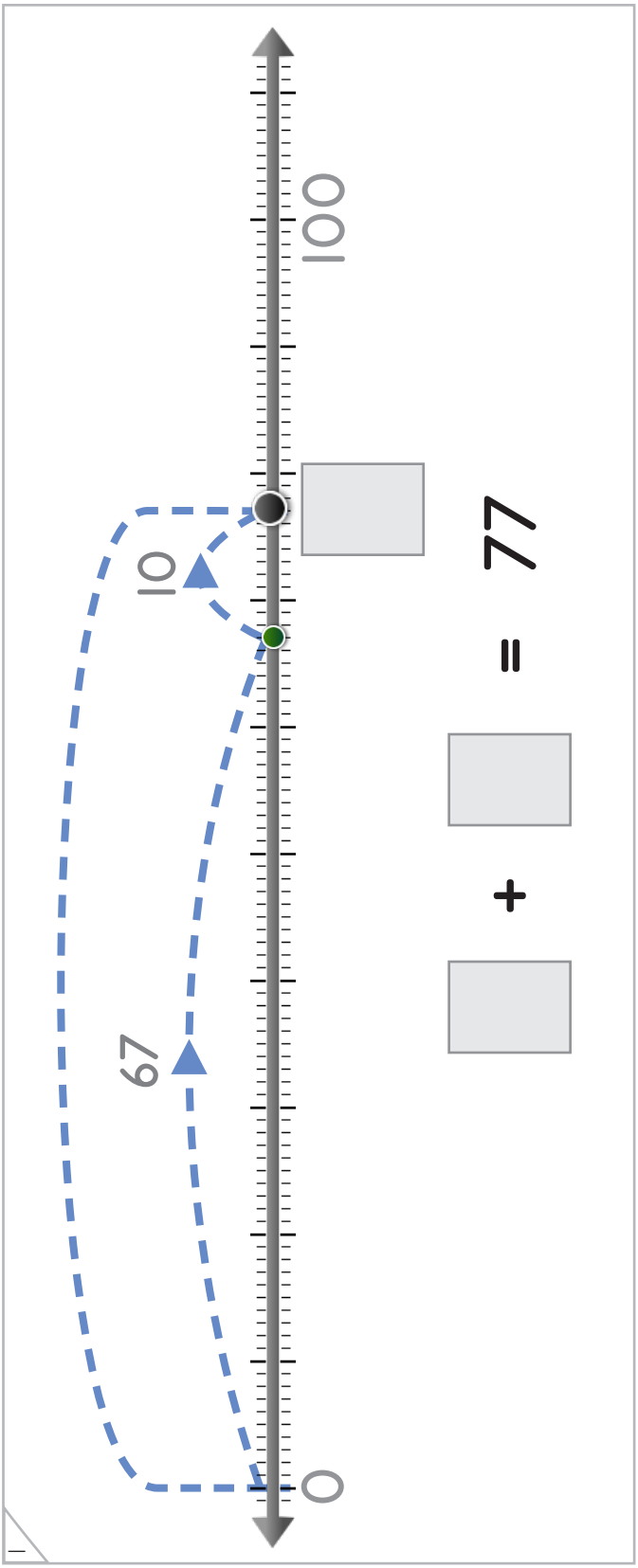

1

77 = ☐ + ☐

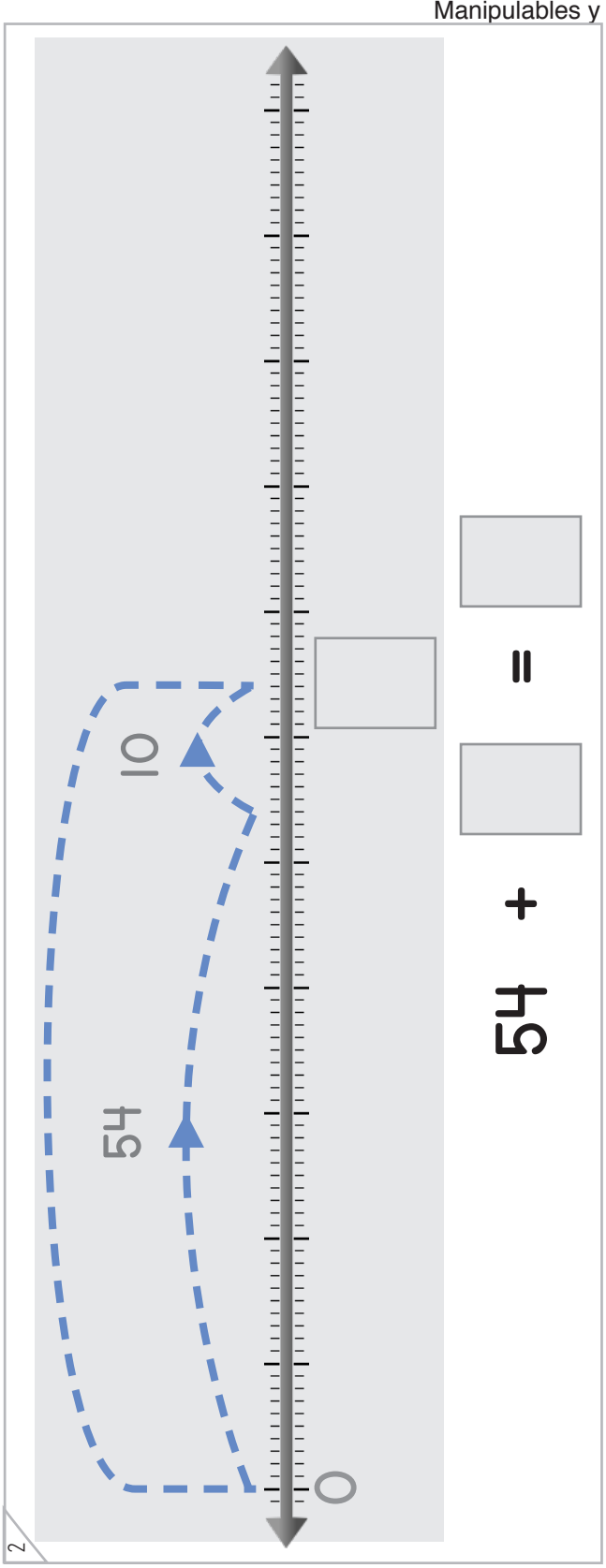

2

54 + ☐ = ☐

Copyright© 2017 Symphony Learning LLC. Se concede permiso para reproducir esta hoja para uso en el aula.

Nombre: _____ Fecha: _____

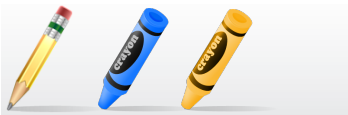

Dibuja las barras y escribe los números para completar cada operación.

Manipulables y Símbolos

1

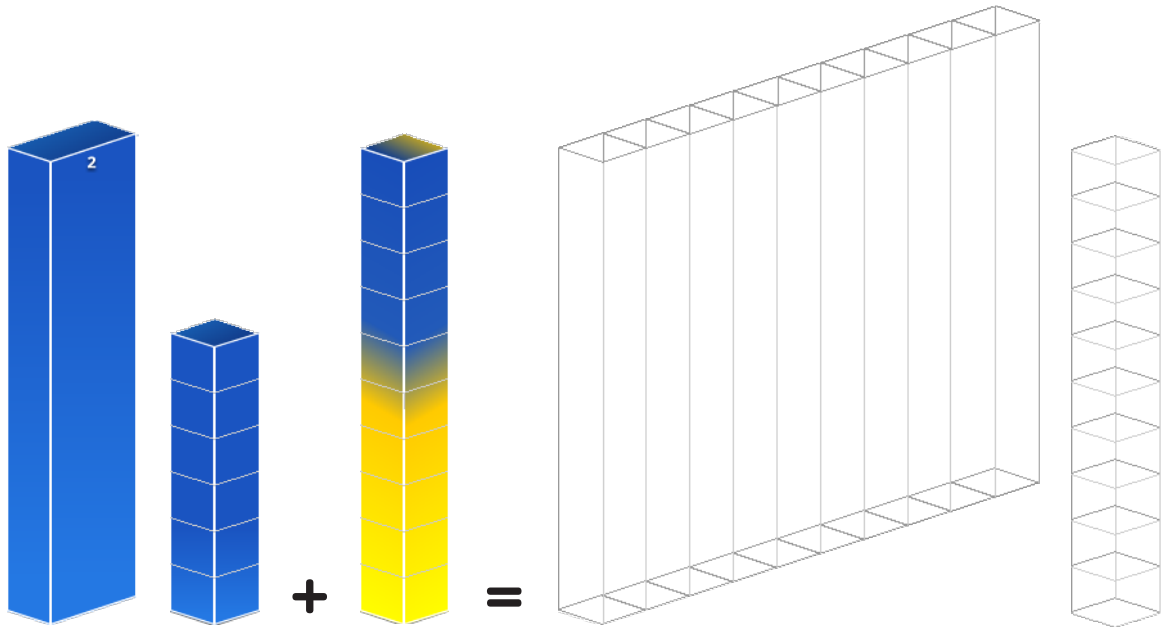

26 + ☐ = ☐

2

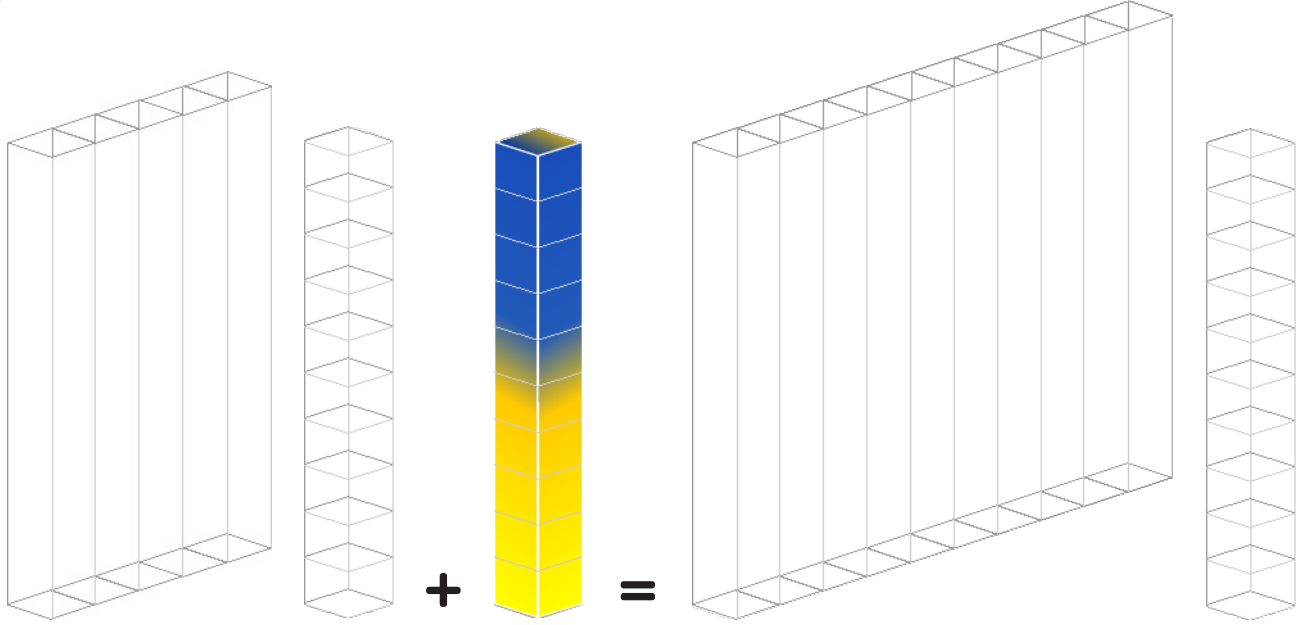

☐ + ☐ = 43

Copyright© 2017 Symphony Learning LLC. Se concede permiso para reproducir esta hoja para uso en el aula.

Nombre: _____ Fecha: _____

Símbolos

Completa cada operación.

63 + ☐ = 73	☐ + 52 = 62
10 + 88 = ☐	☐ = 44 + 10
37 + 10 = ☐	80 + ☐ = 90
25 = ☐ + 15	16 + ☐ = ☐

Copyright© 2017 Symphony Learning LLC. Se concede permiso para reproducir esta hoja para uso en el aula.

Nombre: _____ Fecha: _____

Símbolos

Llena los espacios para cada operación.

87 + 10 = ☐	☐ + 15 = 25	10 + ☐ = 99
10 + ☐ = 43	27 = ☐ + 17	☐ + 33 = 43
☐ = 10 + 67	10 + 37 = ☐	10 + ☐ = 64
76 + ☐ = 86	☐ = 10 + 9	44 + 10 = ☐
55 = 10 + ☐	10 + ☐ = 89	56 + ☐ = 66
☐ + 34 = 44	10 + 88 = ☐	72 + 10 = ☐
2 + ☐ = 4	53 = ☐ + 3	30 + ☐ = 34

Copyright© 2017 Symphony Learning LLC. Se concede permiso para reproducir esta hoja para uso en el aula.

Nombre: _____ Fecha: _____

Problemas

Lee la historia.

> Gerardo y Sam recolectaron 32 manzanas de la huerta. Si Gerardo recolectó 10 manzanas, ¿cuántas manzanas recolectó Sam?

Haz un modelo con fichas para explicar la historia.

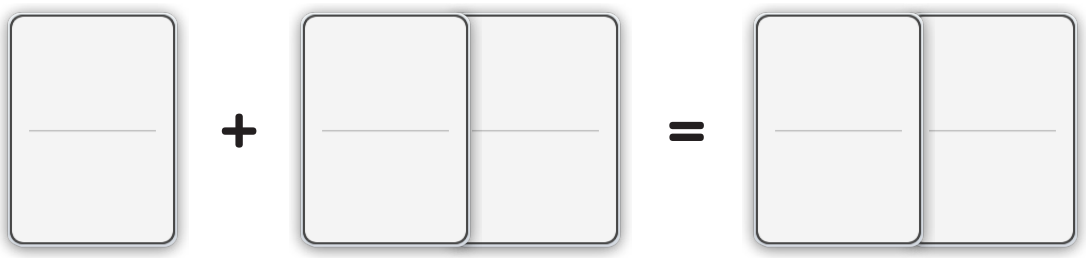

Escribe una operación para tu modelo.

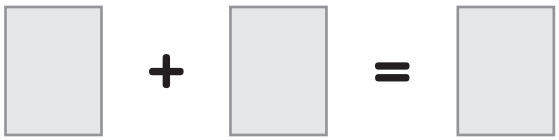

Respuesta: _____

Copyright© 2017 Symphony Learning LLC. Se concede permiso para reproducir esta hoja para uso en el aula.

Nombre: _____ Fecha: _____

Problemas

Lee la historia.

Lisa contó 10 hormigas en el piso. Ella las siguió por su camino y contó un total de 46. ¿Cuántas hormigas más encontró Lisa?

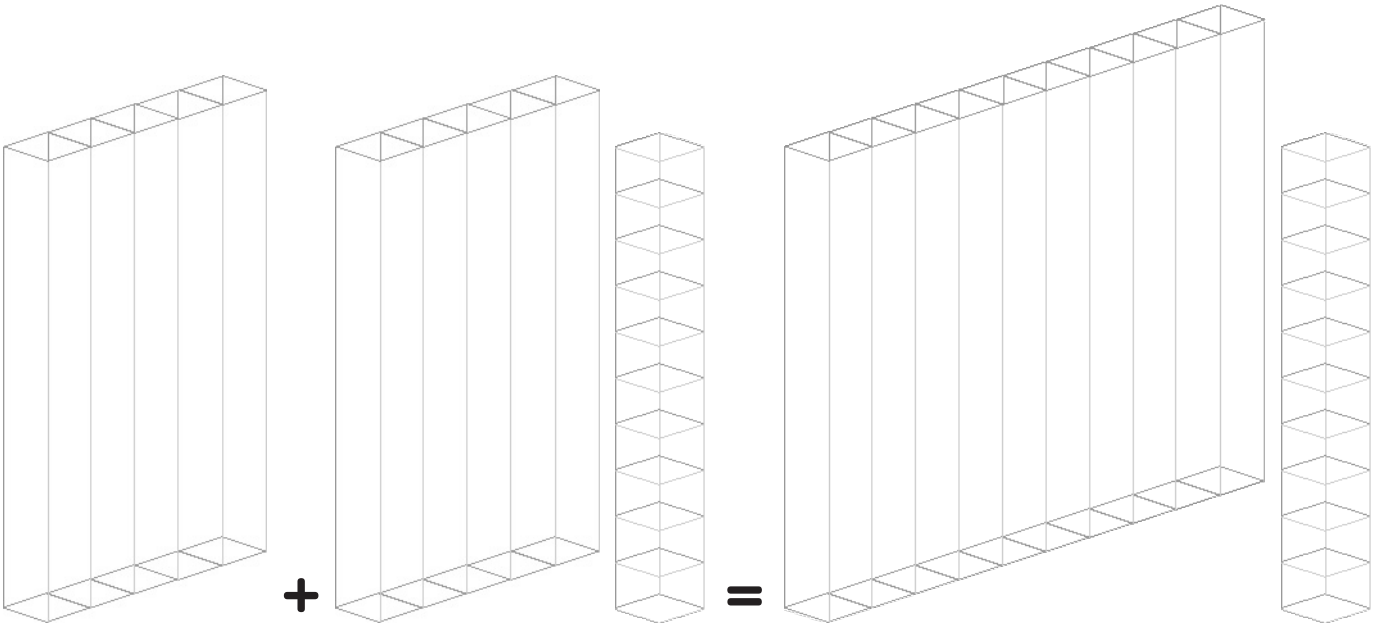

Haz un modelo con barras para explicar la historia.

Escribe una operación para tu modelo.

☐ + ☐ = ☐

Respuesta: _____

Copyright© 2017 Symphony Learning LLC. Se concede permiso para reproducir esta hoja para uso en el aula.