Nombre: _____ Fecha: _____

Dibuja la ficha que sea lo mismo que las otras dos juntas.

Manipulables

Ejemplo

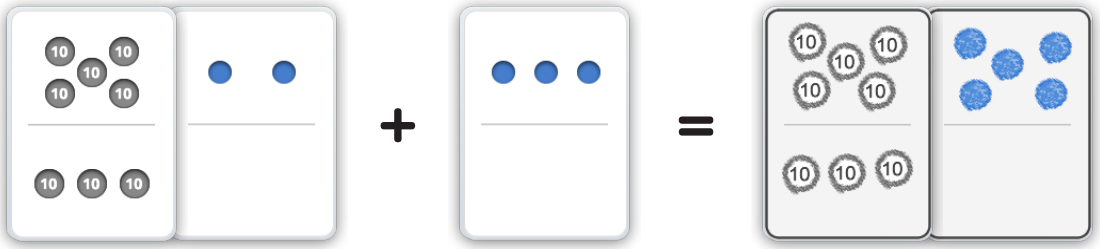

1

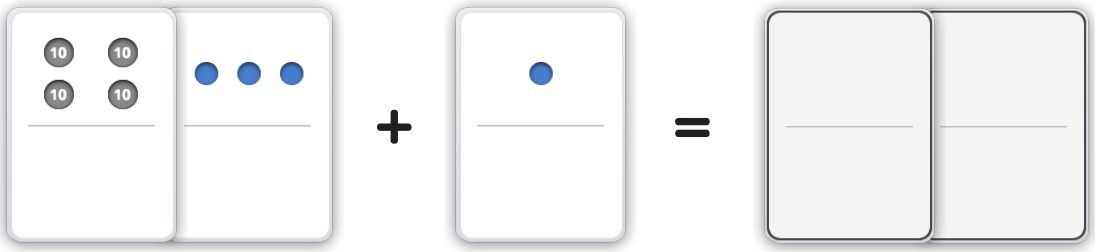

2

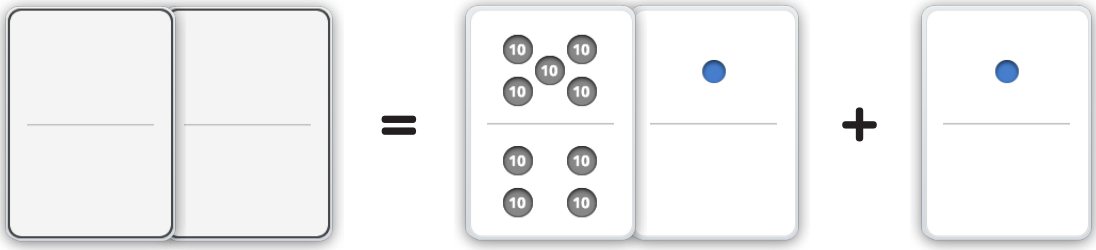

3

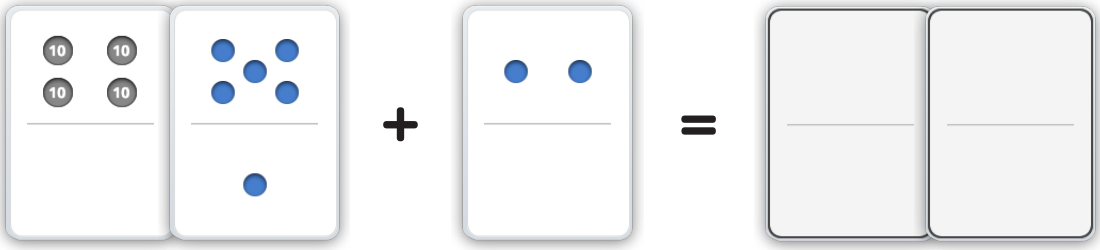

Copyright© 2017 Symphony Learning LLC. Se concede permiso para reproducir esta hoja para uso en el aula.

Nombre: _____ Fecha: _____

Manipulables

El punto salta dos veces. Escribe el número en donde el punto cae.

Ejemplo

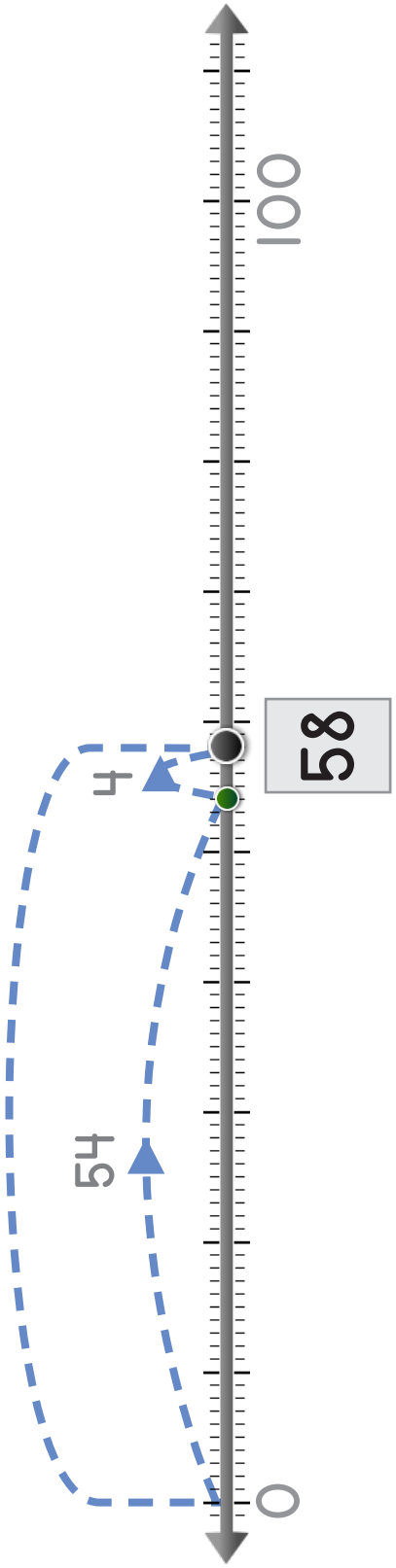


1

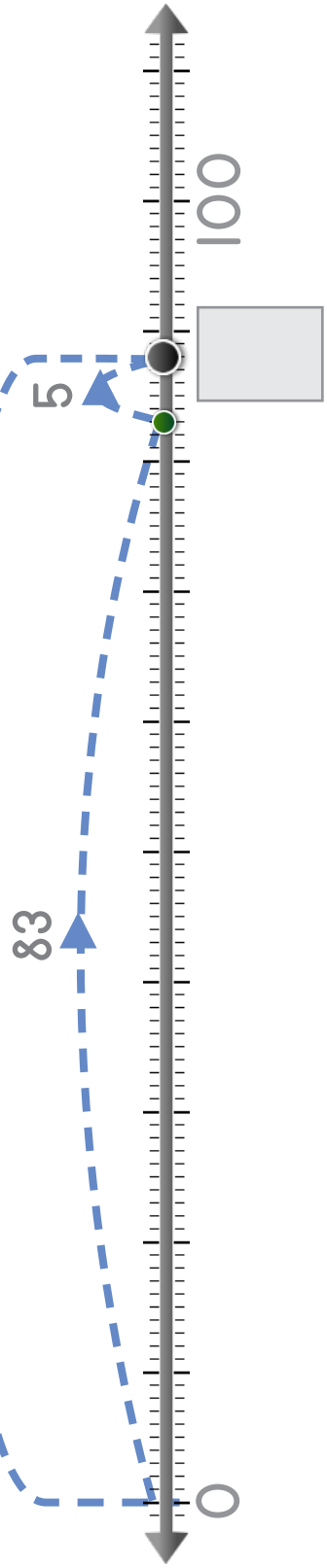


Copyright© 2017 Symphony Learning LLC. Se concede permiso para reproducir esta hoja para uso en el aula.

Nombre: _____ Fecha: _____

Manipulables

# Dibuja una barra que sea lo mismo que las otras dos juntas.

Ejemplo

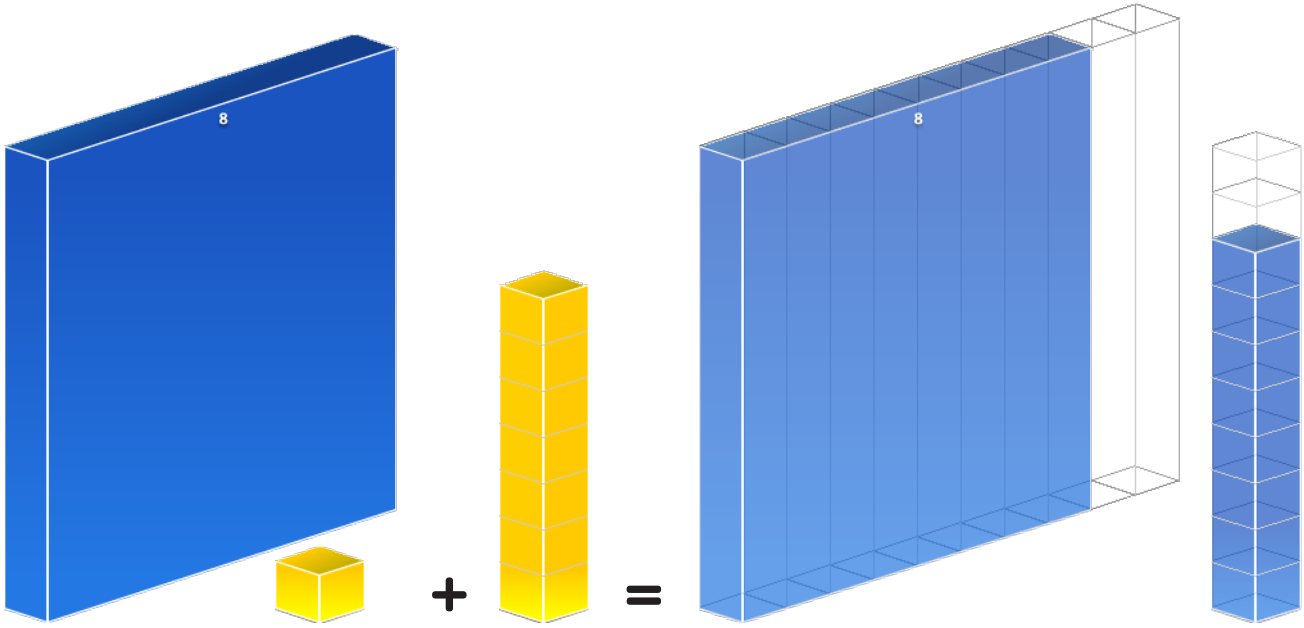


1

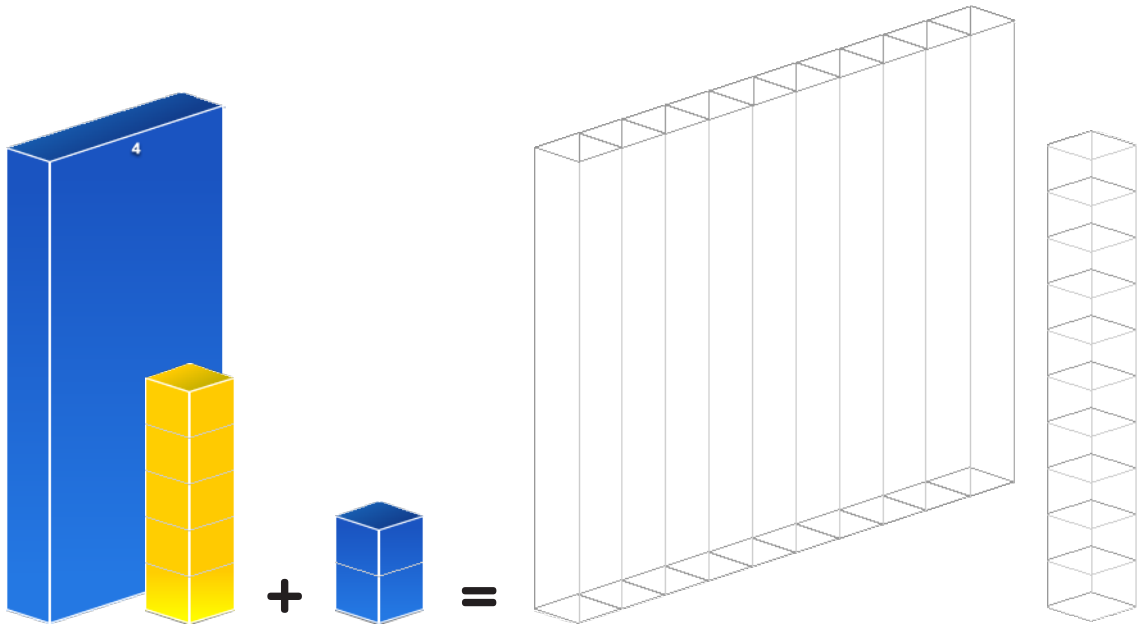


Copyright© 2017 Symphony Learning LLC. Se concede permiso para reproducir esta hoja para uso en el aula.

Nombre: _____ Fecha: _____

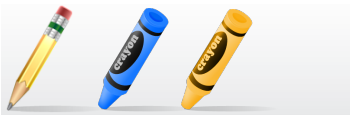

Manipulables y Símbolos

# Dibuja las fichas y coloca los números que faltan.

1

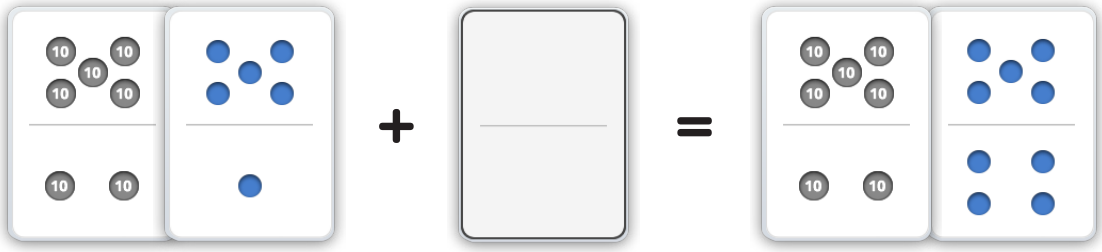


_____ + 3 = 79

2

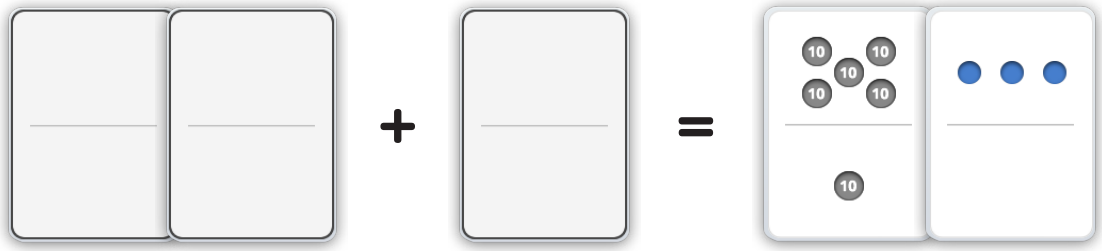


62 + 1 = 63

3

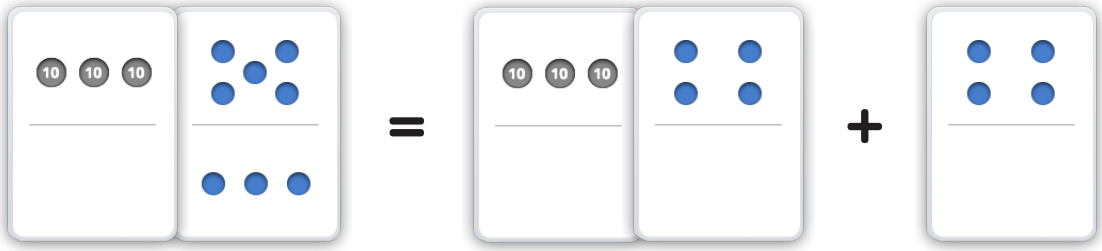


38 = _____ + _____

Copyright© 2017 Symphony Learning LLC. Se concede permiso para reproducir esta hoja para uso en el aula.

Nombre: _____ Fecha: _____

Manipulables y Símbolos

Coloca los puntos y los números que faltan.

1

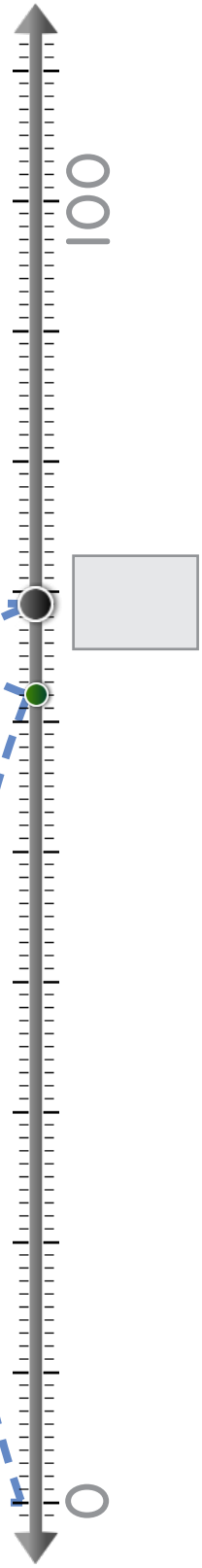


_____ + _____ = 69

2




_____ + _____ = _____

Copyright© 2017 Symphony Learning LLC. Se concede permiso para reproducir esta hoja para uso en el aula.

Nombre: _____ Fecha: _____

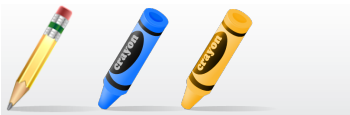

Dibuja las barras y los escribe los números para completar cada operación.

Manipulables y Símbolos

1

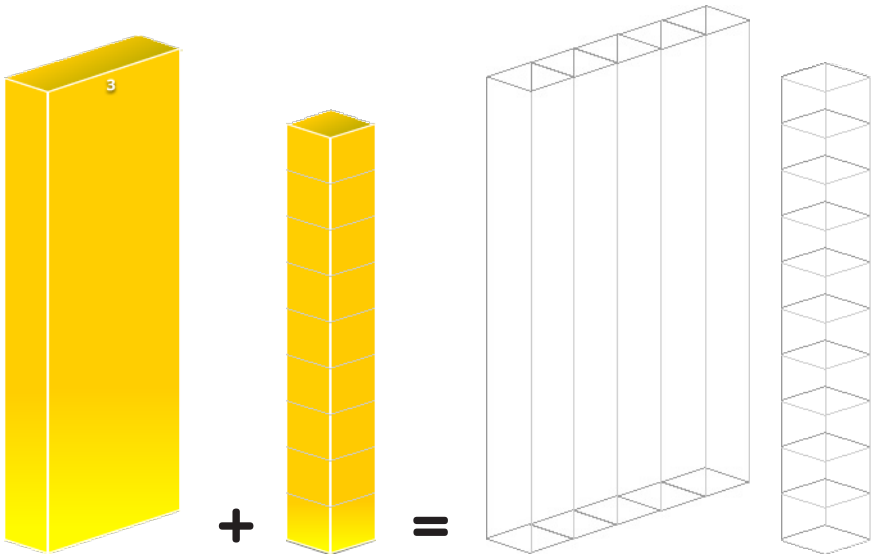


30 + 9 = ☐

2

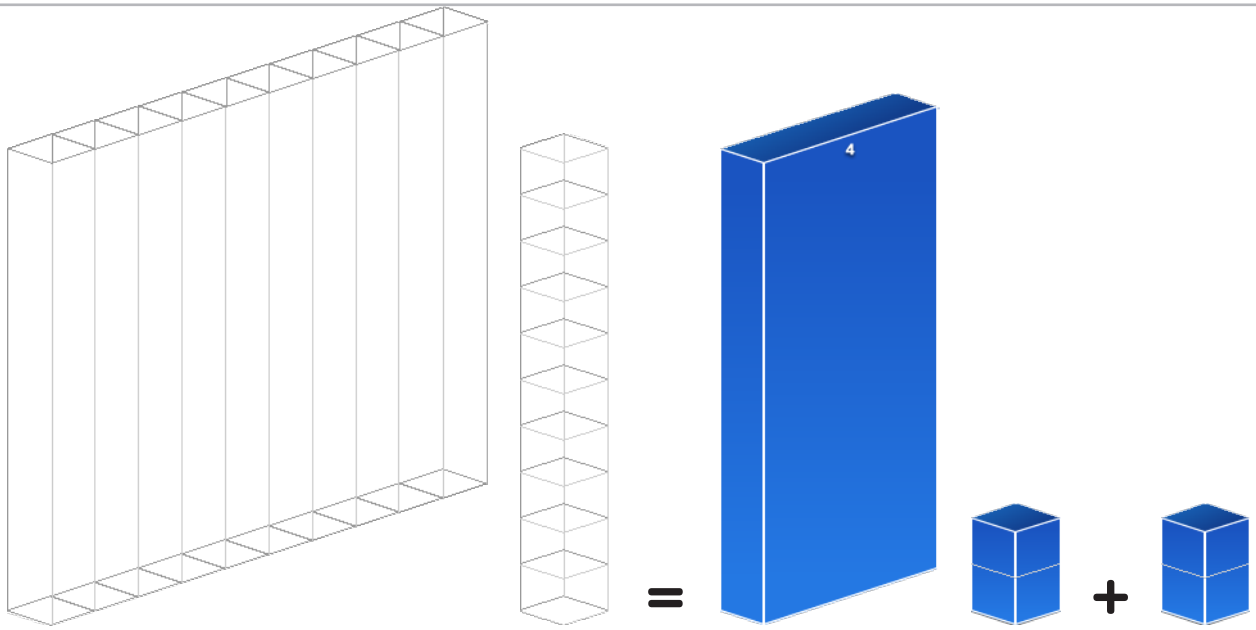


44 = ☐ + 2

Copyright© 2017 Symphony Learning LLC. Se concede permiso para reproducir esta hoja para uso en el aula.

Nombre: _____ Fecha: _____

Símbolos

Completa cada operación.

| | |
|---|---|
| ☐ = 42 + 3 | 81 + 2 = ☐ |
| 52 + 2 = ☐ | 74 + 1 = ☐ |
| 37 + 1 = ☐ | ☐ = 21 + 7 |
| 0 + 97 = ☐ | 6 + 50 = ☐ |
| ☐ = 15 + 3 | 67 + 2 = ☐ |
| 22 + 3 = ☐ | ☐ = 46 + 3 |
| 14 + ☐ = ☐ | 88 + ☐ = ☐ |

Copyright© 2017 Symphony Learning LLC. Se concede permiso para reproducir esta hoja para uso en el aula.

Nombre: _____ Fecha: _____

Problemas

Lee la historia.

Elena hizo 43 bolas de nieve. Víctor hizo 4.
¿Cuántas bolas de nieve tienen ellos dos juntos?

Haz un modelo con fichas para explicar la historia.

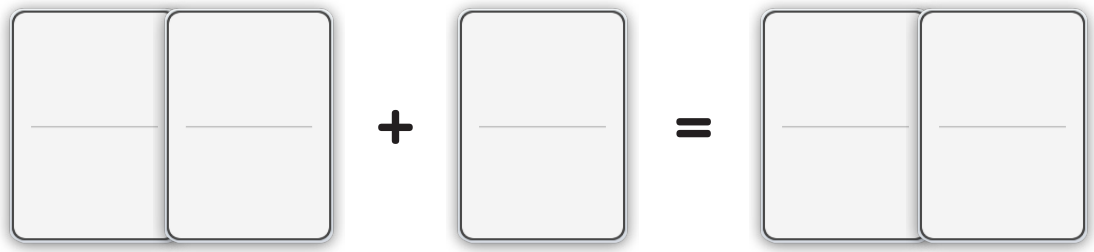

Escribe una operación para tu modelo.

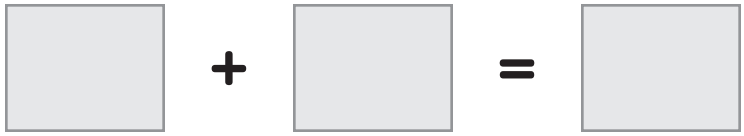

Respuesta: _____

Copyright© 2017 Symphony Learning LLC. Se concede permiso para reproducir esta hoja para uso en el aula.

Nombre: _____ Fecha: _____

Problemas

Lee la historia.

Elena hizo 43 bolas de nieve. Víctor hizo 4.
¿Cuántas bolas de nieve tienen ellos dos juntos?

Haz un modelo con fichas para explicar la historia.

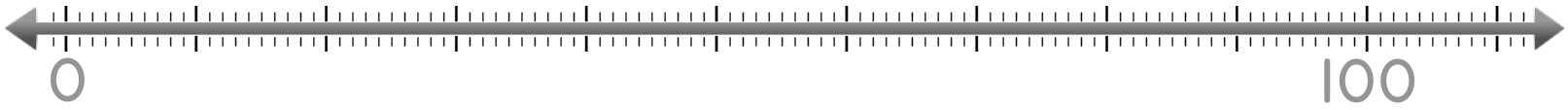


Escribe una operación para tu modelo.

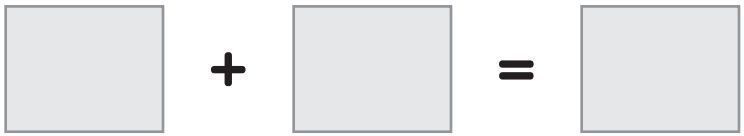

Respuesta: _____

Copyright© 2017 Symphony Learning LLC. Se concede permiso para reproducir esta hoja para uso en el aula.