Nombre: _____ Fecha: _____

Manipulables

Dibuja las fichas que hagan verdadera la comparación.

Ejemplo

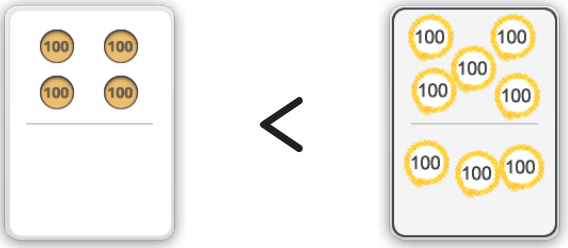

1

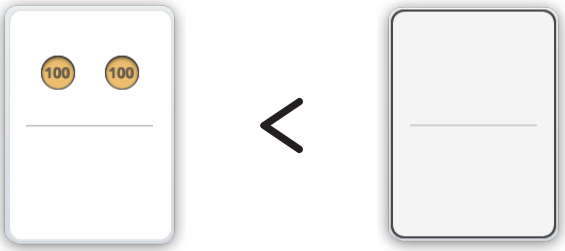

2

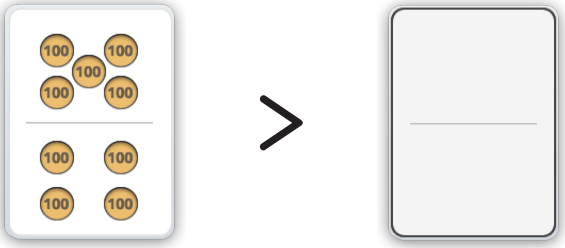

3

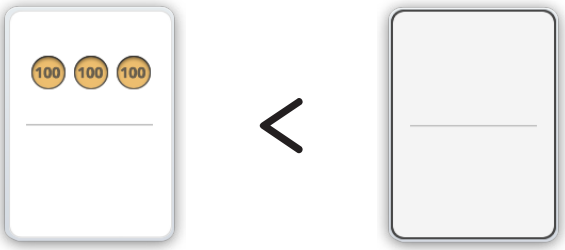

Copyright© 2017 Symphony Learning LLC. Se concede permiso para reproducir esta hoja para uso en el aula.

Nombre: _____ Fecha: _____

Manipulables

Dibuja un punto en la recta que sea más.

Ejemplo

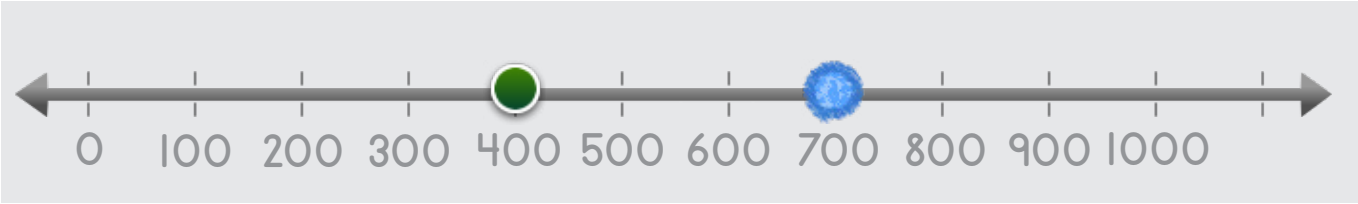

1

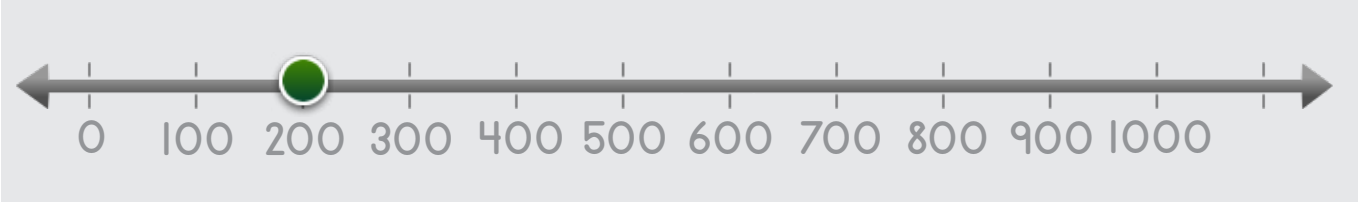

2

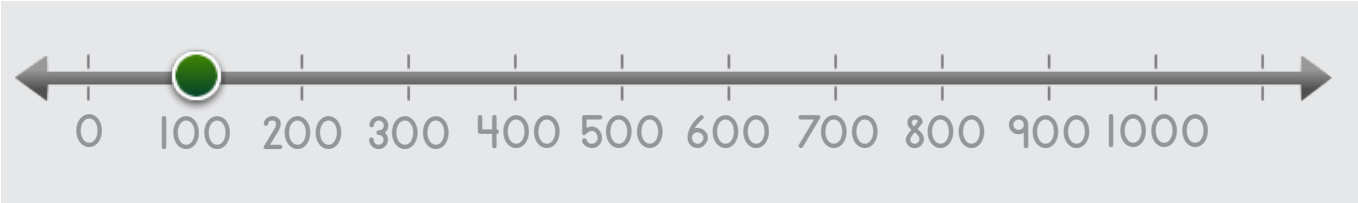

3

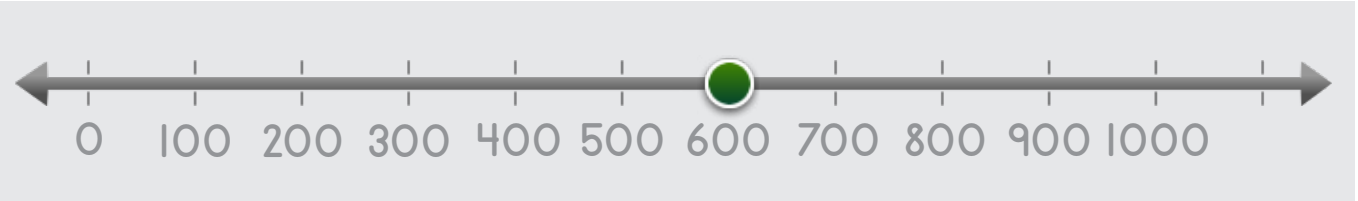

Copyright© 2017 Symphony Learning LLC. Se concede permiso para reproducir esta hoja para uso en el aula.

Nombre: _____ Fecha: _____

Manipulables

Dibuja las barras que hagan verdadera la comparación.

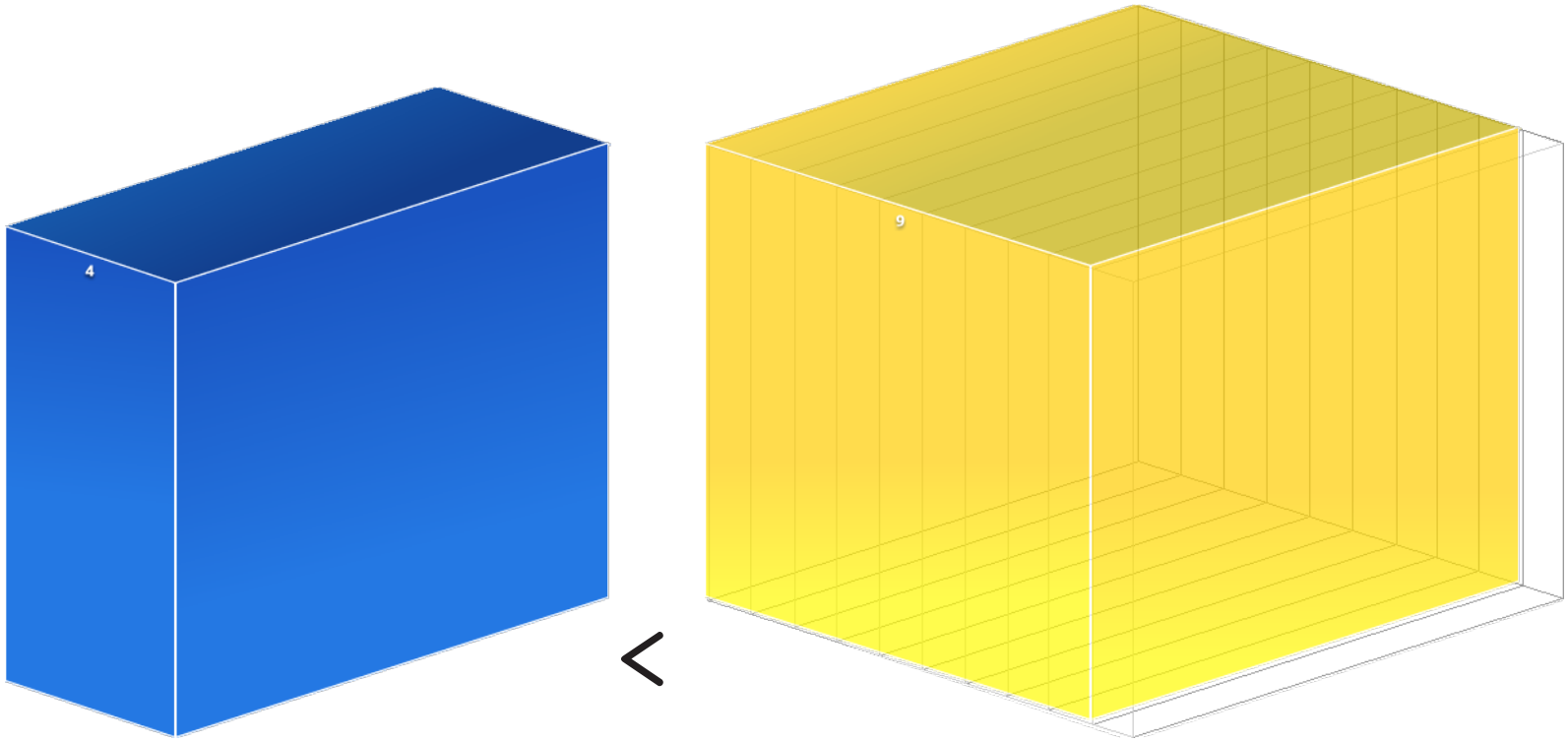

Ejemplo

Copyright© 2017 Symphony Learning LLC. Se concede permiso para reproducir esta hoja para uso en el aula.

Nombre: _____ Fecha: _____

Manipulables

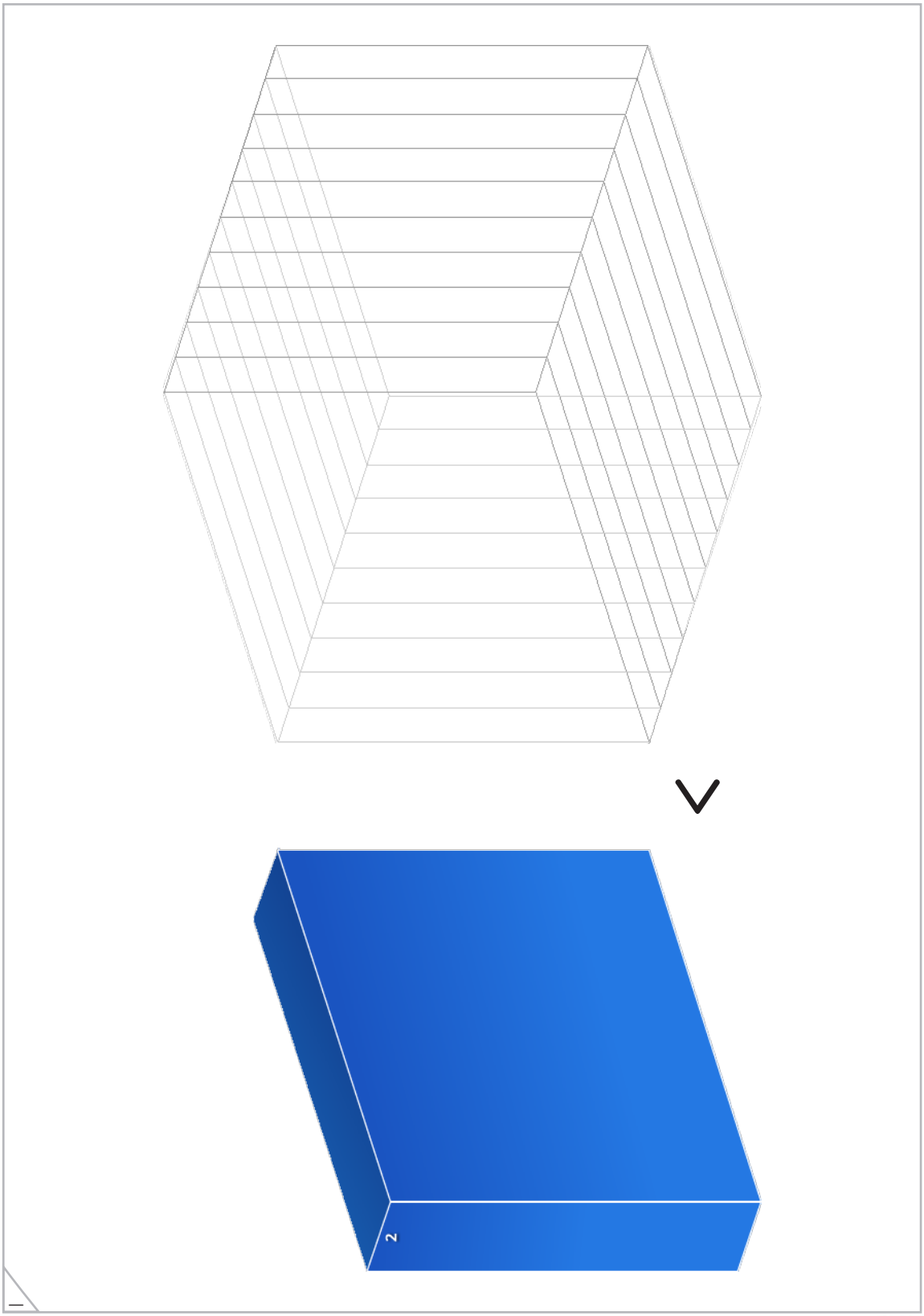

Dibuja las barras que hagan verdadera la comparación.

Copyright© 2017 Symphony Learning LLC. Se concede permiso para reproducir esta hoja para uso en el aula.

Nombre: _____ Fecha: _____

Manipulables y Símbolos

Dibuja las fichas y coloca los números que hagan verdadera la comparación.

1

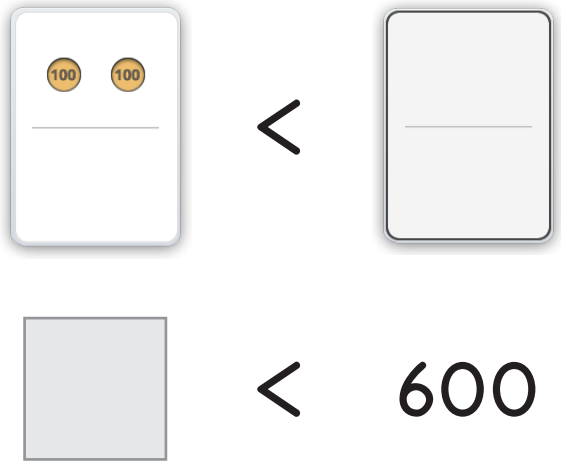

2

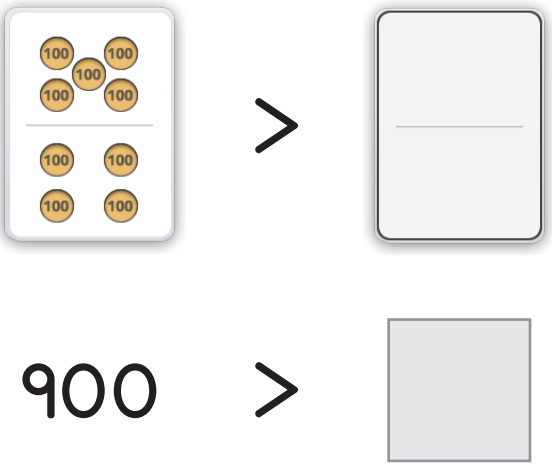

3

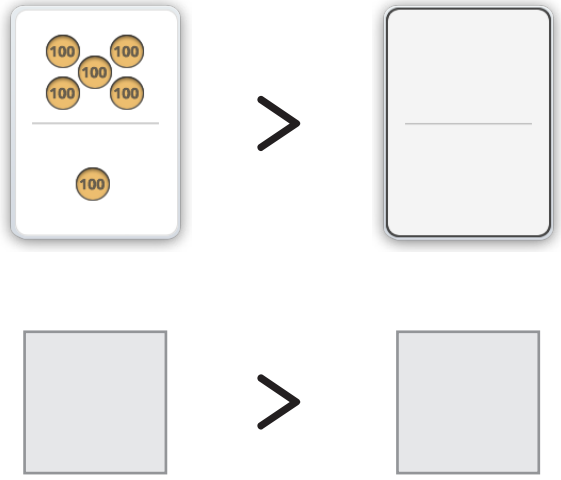

4

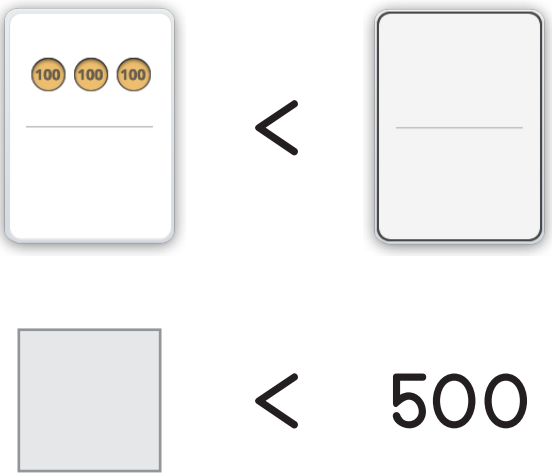

Copyright© 2017 Symphony Learning LLC. Se concede permiso para reproducir esta hoja para uso en el aula.

Nombre: _____ Fecha: _____

Manipulables y Símbolos

Coloca el punto y el número para completar la operación.

1

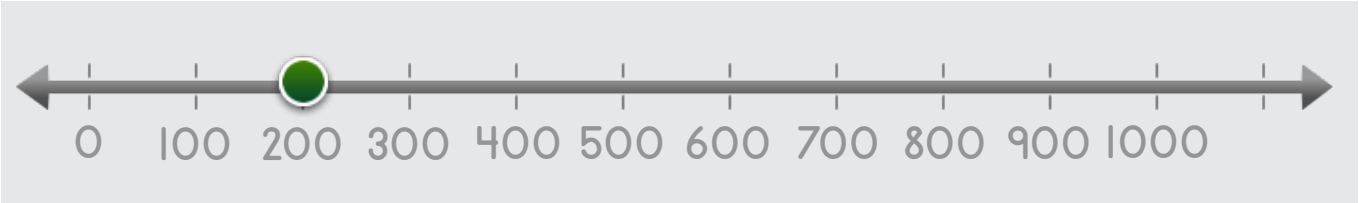

☐ < 900

2

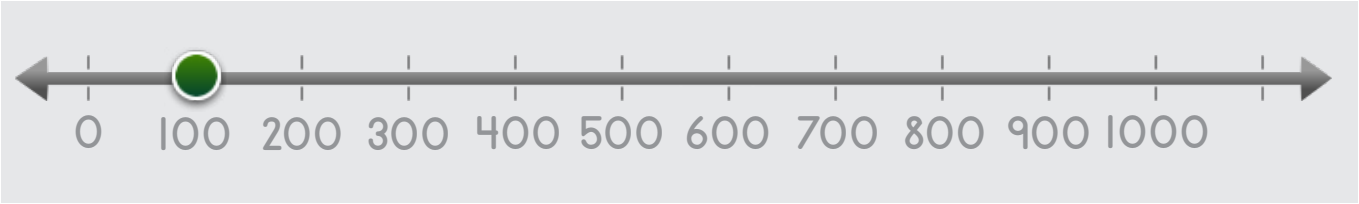

100 < ☐

3

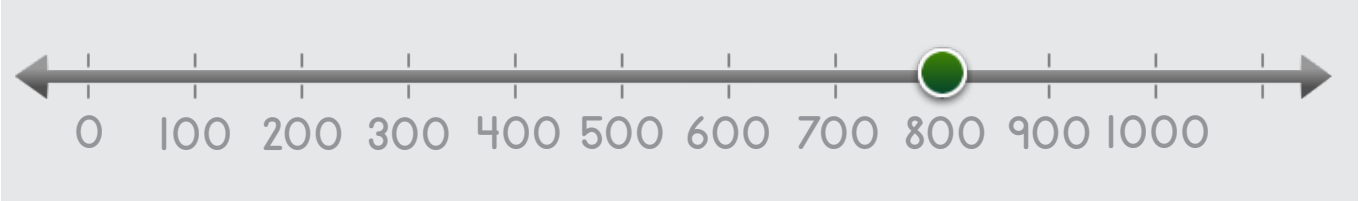

800 > ☐

Copyright© 2017 Symphony Learning LLC. Se concede permiso para reproducir esta hoja para uso en el aula.

Nombre: _____ Fecha: _____

Manipulables y Símbolos

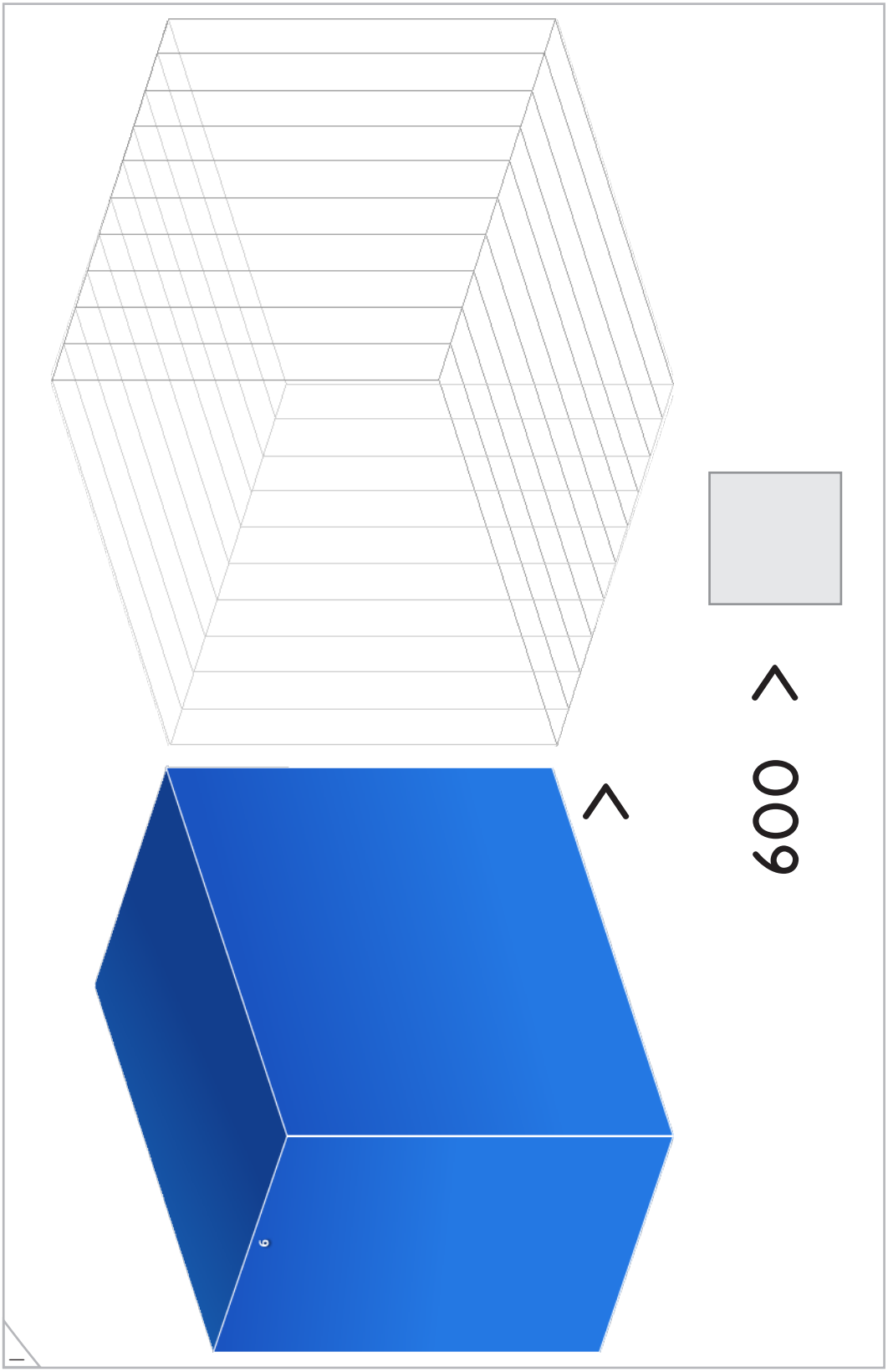

Dibuja las barras y coloca los números que hagan verdadera la comparación.

Copyright© 2017 Symphony Learning LLC. Se concede permiso para reproducir esta hoja para uso en el aula.

Nombre: _____ Fecha: _____

Símbolos

Llena los espacios para que las comparaciones sean ciertas.

300 ☐ 100	900 > ☐
☐ > 600	700 ☐ 400
500 = ☐	☐ > 300
100 > ☐	☐ = 600
☐ > 700	400 ☐ 400
200 ☐ 200	800 > ☐
300 ☐ ☐	☐ ☐ 500

Copyright© 2017 Symphony Learning LLC. Se concede permiso para reproducir esta hoja para uso en el aula.

Nombre: _____ Fecha: _____

Símbolos

Llena los espacios para que las comparaciones sean ciertas.

500 ☐ 200	700 > ☐
☐ > 100	800 ☐ 300
500 = ☐	☐ > 200
900 > ☐	☐ = 600
☐ > 600	400 ☐ 400
200 ☐ 200	800 > ☐
700 ☐ ☐	☐ ☐ 400

Copyright© 2017 Symphony Learning LLC. Se concede permiso para reproducir esta hoja para uso en el aula.

Nombre: _____ Fecha: _____

Problemas

Lee la historia.

> Durante un viaje, Demetrio recorrió 500 millas el primer día y 200 millas el segundo. ¿Qué día recorrió más millas Demetrio?

Haz un modelo con fichas que explique la historia.

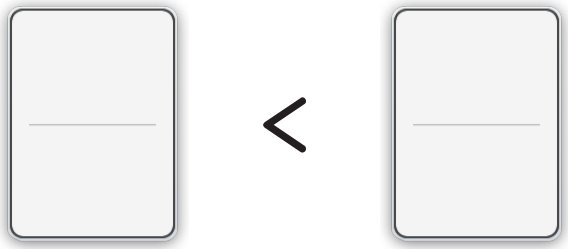

Escribe una operación para tu modelo.

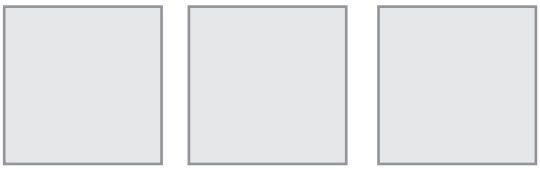

Respuesta: _____

Copyright© 2017 Symphony Learning LLC. Se concede permiso para reproducir esta hoja para uso en el aula.

Nombre: _____ Fecha: _____

Problemas

Lee la historia.

> Julia recolectó 200 conchas de mar. Isaac recolectó 300.
> ¿Quién recolectó menos conchas?

Haz un modelo con barras que explique la historia.

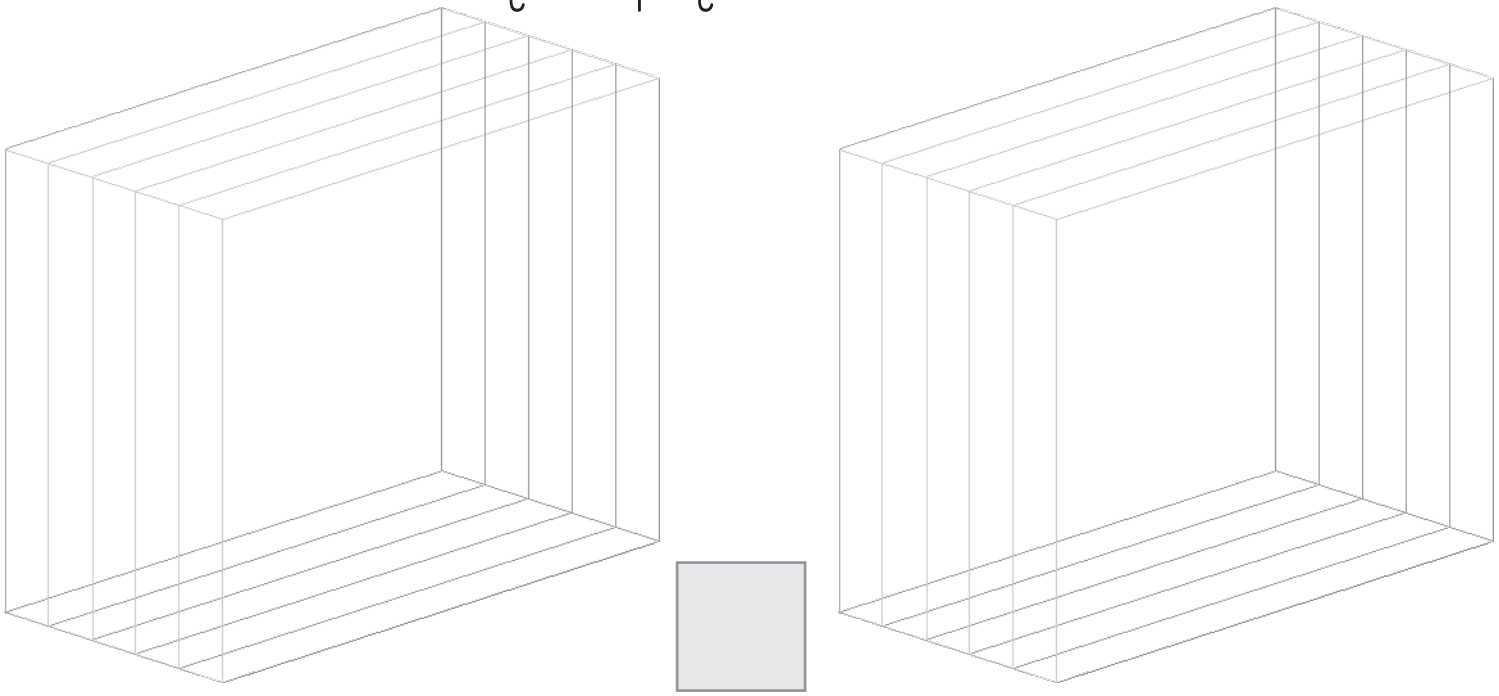

Escribe una operación para tu modelo.

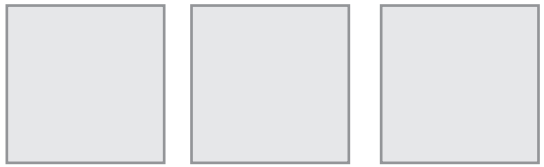

Answer: _____

Copyright© 2017 Symphony Learning LLC. Se concede permiso para reproducir esta hoja para uso en el aula.